Rik matematik

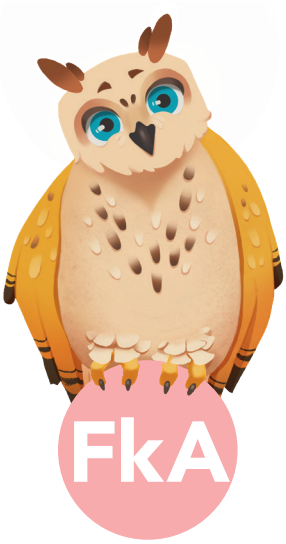

Elevbok

FACIT

Upphovspersoner:
Andreas Ryve
Manuel Tenser
Patrik Gustafsson
Hillevi Gavel
Fredrik Blomqvist

Studentlitteratur

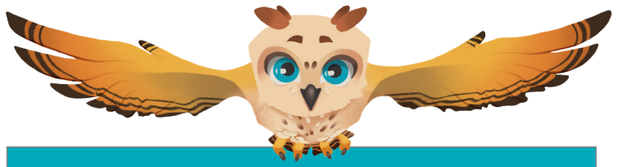

Innehållsförteckning

Lektionsserie 1: Introduktion till mönster 1

Lektionsserie 2: Upprepat mönster 5

Lektionsserie 3: Räkna antal 8

Lektionsserie 4: Känna igen antal 11

Lektionsserie 5: Jämföra antal 14

Lektionsserie 6: Antal, siffror och talen 0–5 19

Lektionsserie 7: Antal, siffror och talen 6–10 23

Lektionsserie 8: Stapeldiagram 27

Lektionsserie 9: Ordningstal 30

Lektionsserie 10: Upptäcka talraden 33

Lektionsserie 11: Talens grannar 37

Lektionsserie 12: Ankartalen 5 och 10 40

Lektionsserie 1: Introduktion till mönster

Träna själv – Lektion 3

Fortsätt mönstret.

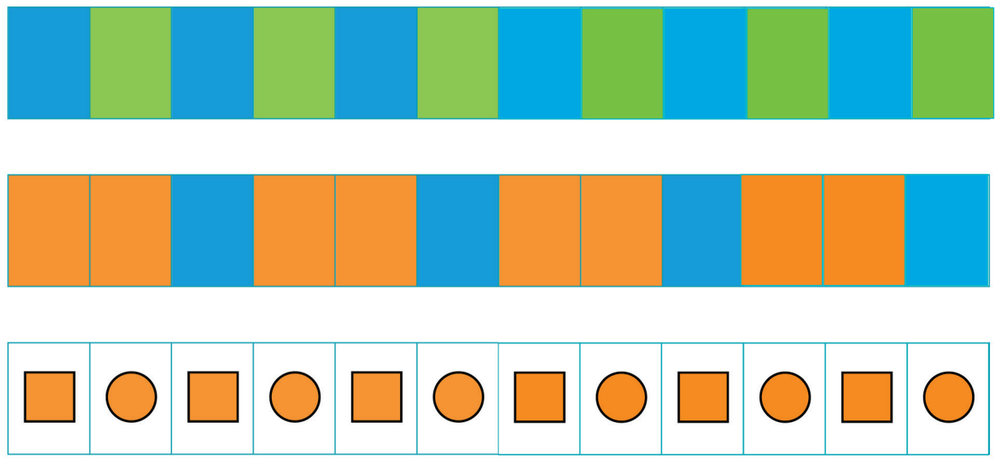

Fortsätt mönstret åt höger och åt vänster.

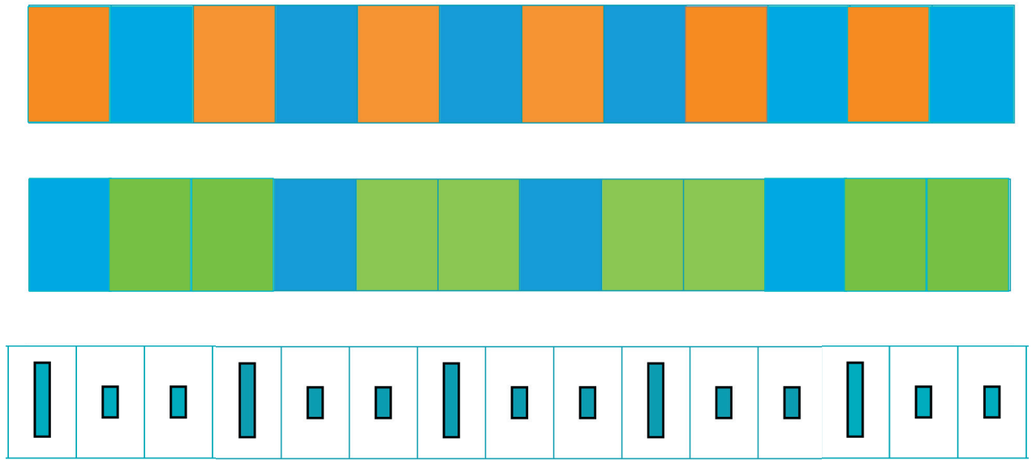

Gör ett eget mönster.

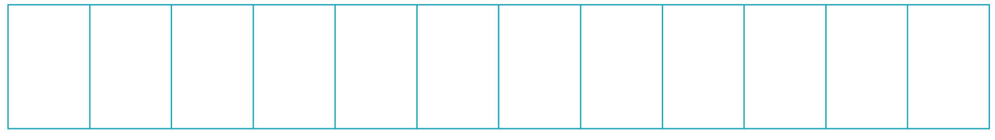

Fortsätt mönstret uppåt och nedåt.

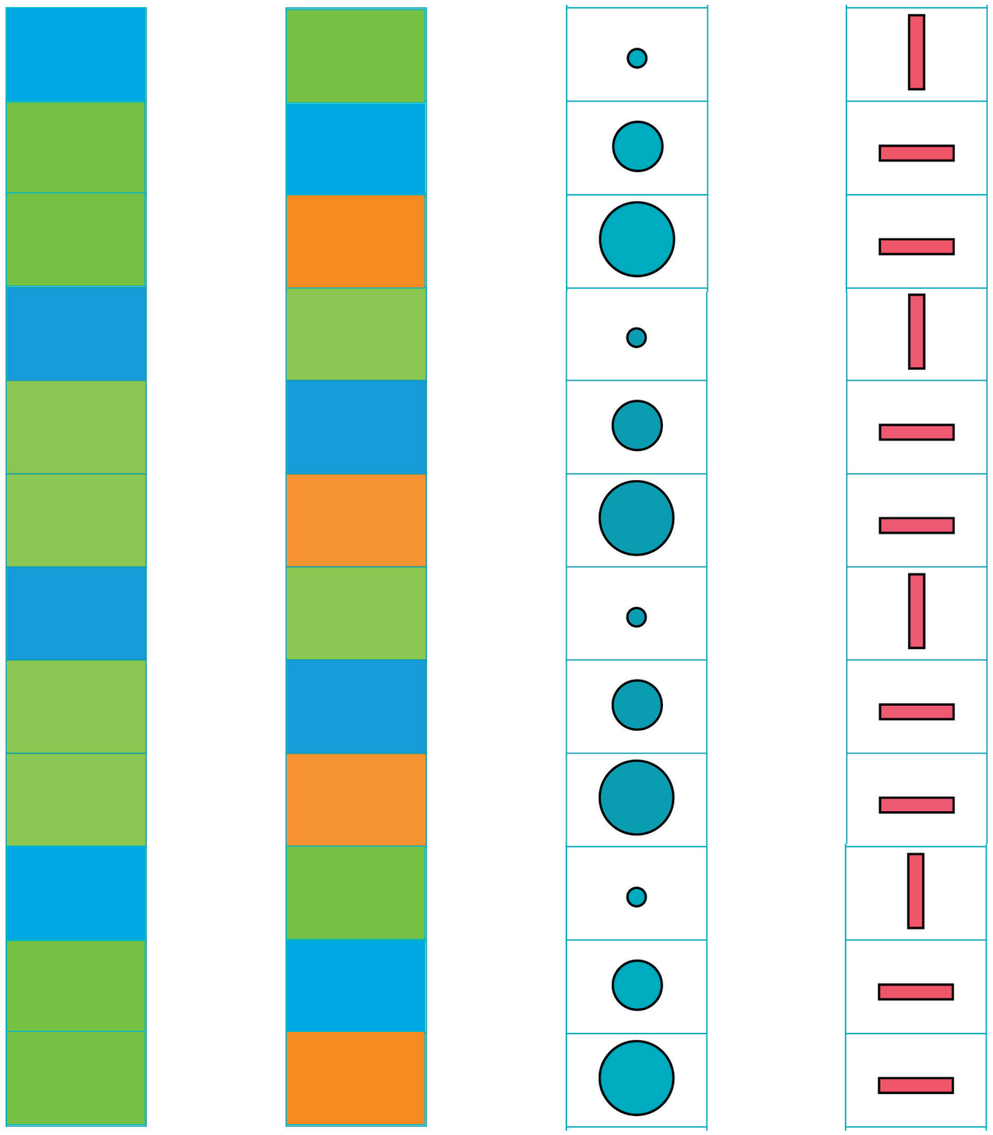

Fortsätt mönstret.

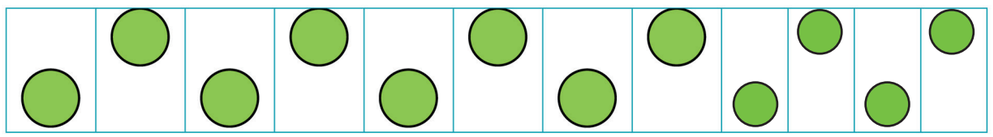

● Fortsätt mönstret.

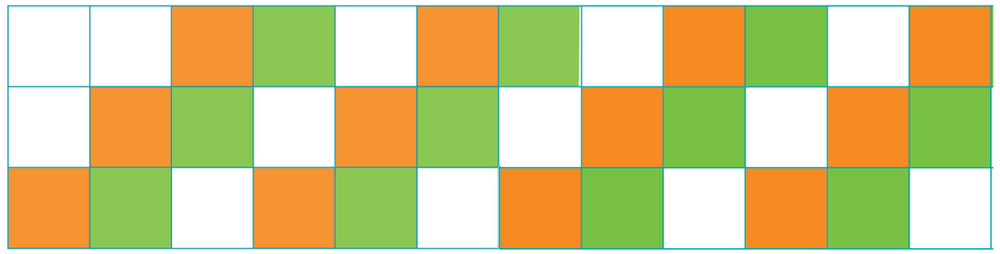

●● Fortsätt mönstret åt båda hållen.

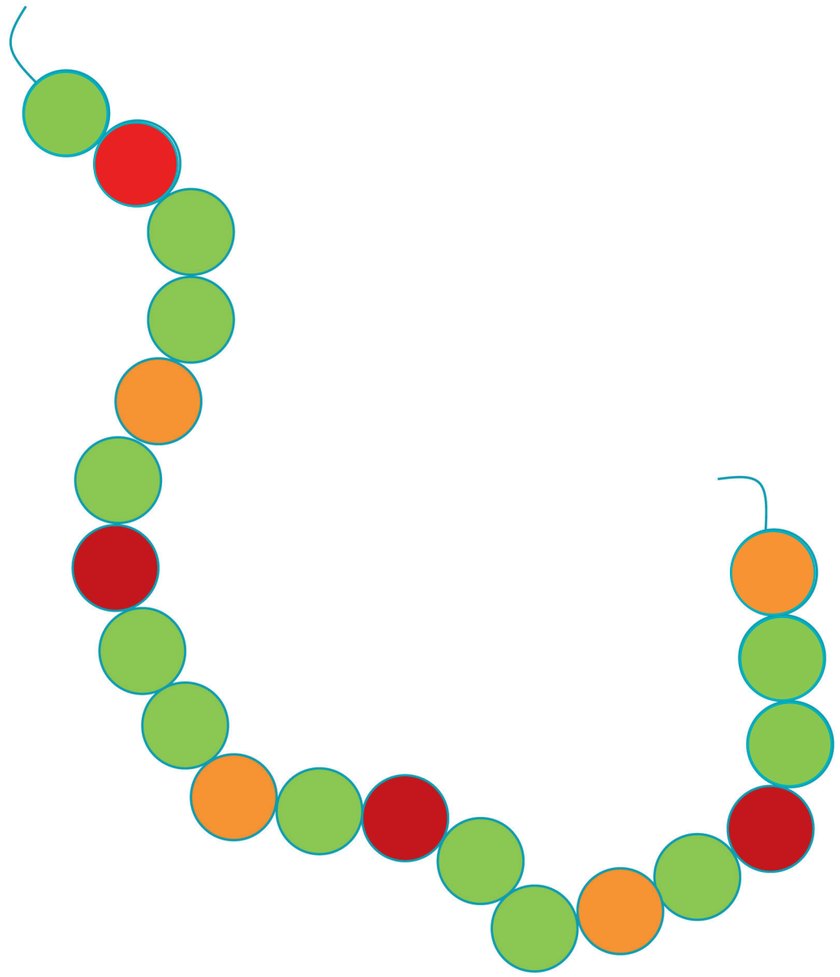

Avancerade mönster – Lektion 2

Fortsätt mönstret åt höger och vänster.

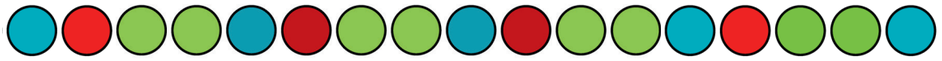

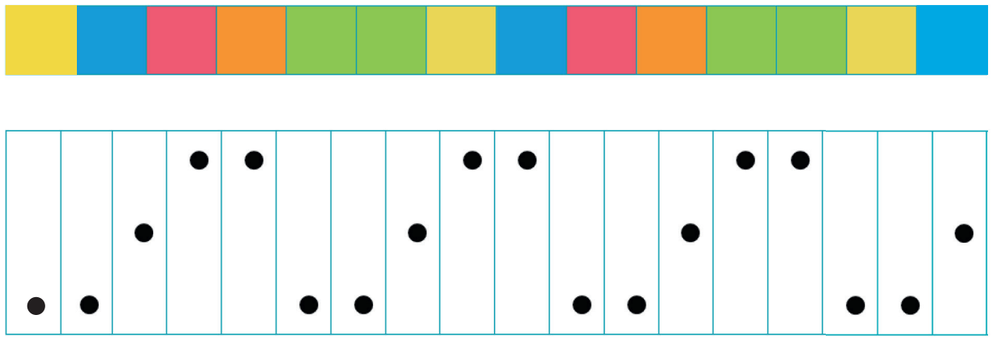

Fortsätt mönstret åt båda hållen.

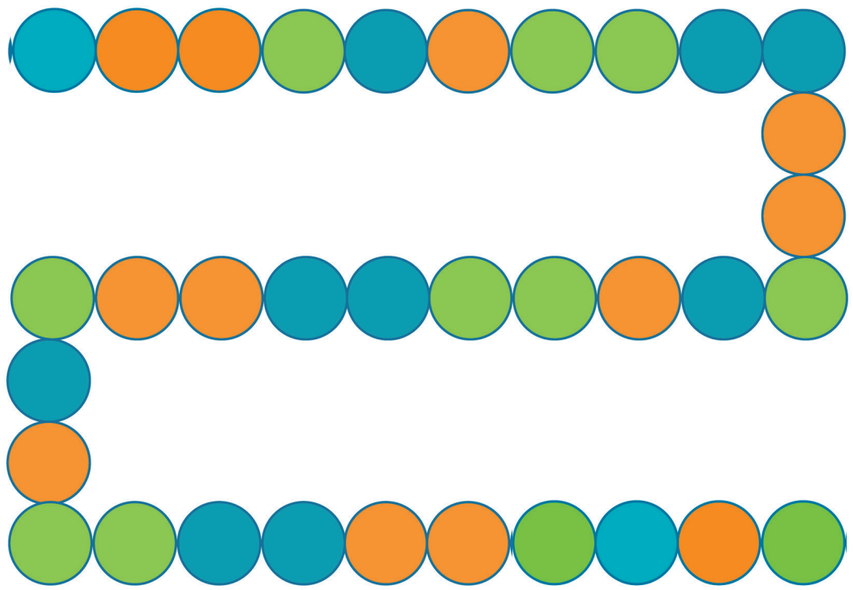

Lektionsserie 2: Upprepat mönster

Träna själv – Lektion 3

Ringa in mönstrets regel.

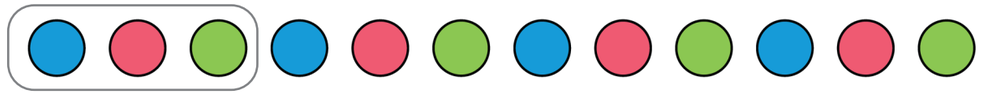

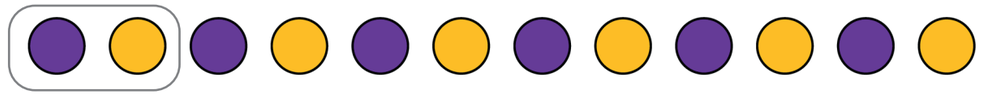

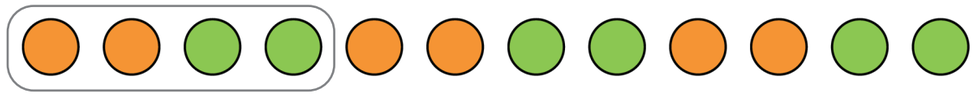

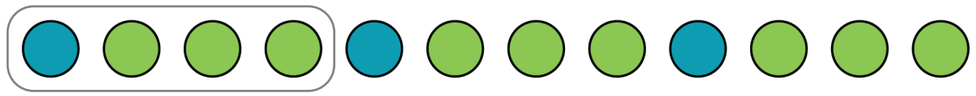

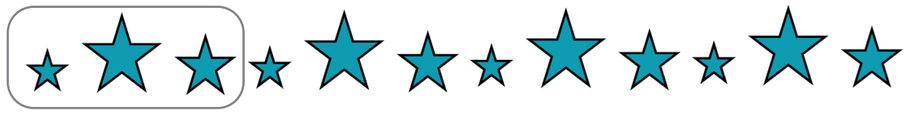

Det här är mönstrets regel.

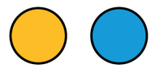

Följ regeln och gör färdigt mönstret.

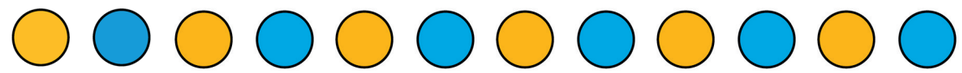

Det här är mönstrets regel.

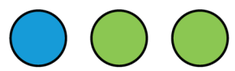

Följ regeln och gör färdigt mönstret.

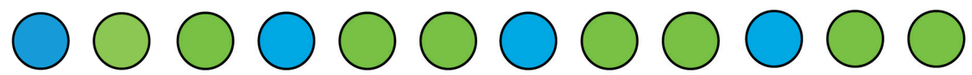

Det här är mönstrets regel.

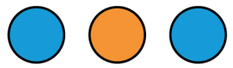

Följ regeln och gör färdigt mönstret.

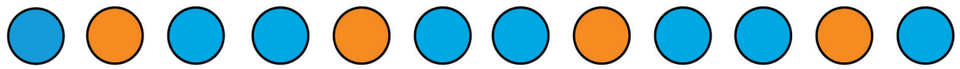

Det här är mönstrets regel.

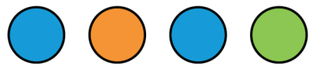

Följ regeln och gör färdigt mönstret.

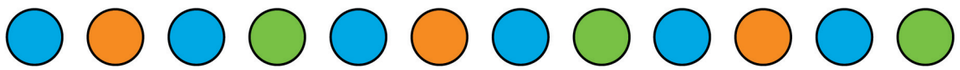

Det här är mönstrets regel.

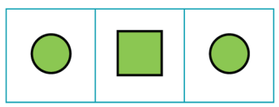

Följ regeln och gör färdigt mönstret.

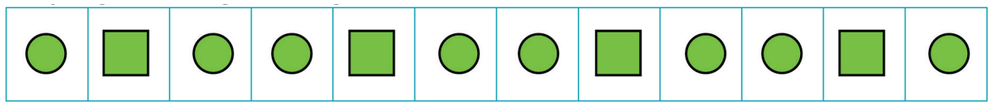

Gör ett eget mönster. Ringa in regeln.

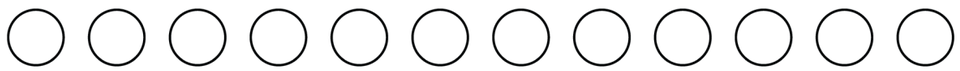

Gör ett eget mönster. Ringa in regeln.

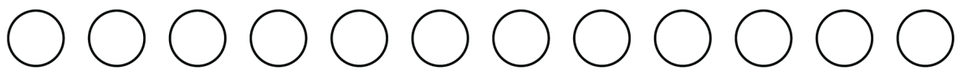

Vad saknas? Gör färdigt mönstret.

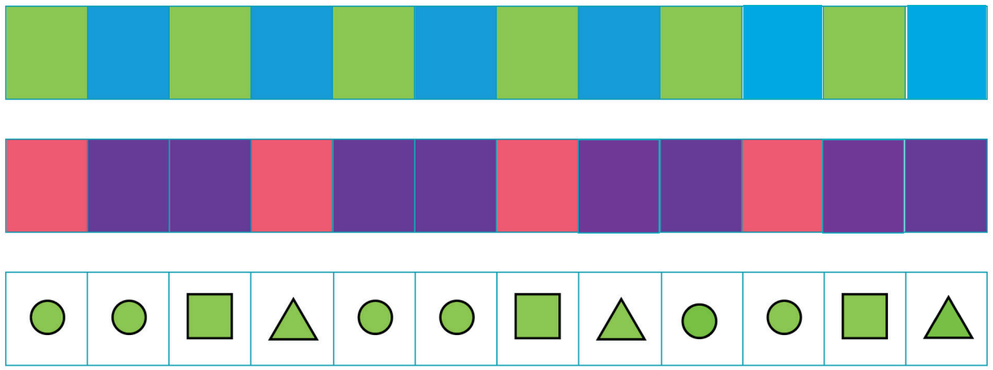

● Fortsätt mönstret.

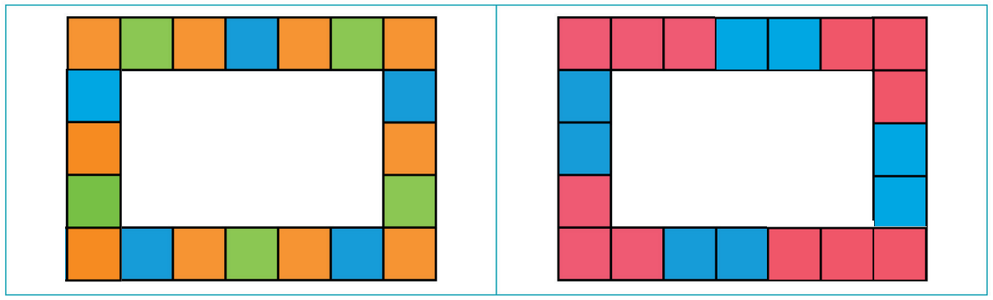

●● Vad saknas? Gör färdigt mönstret.

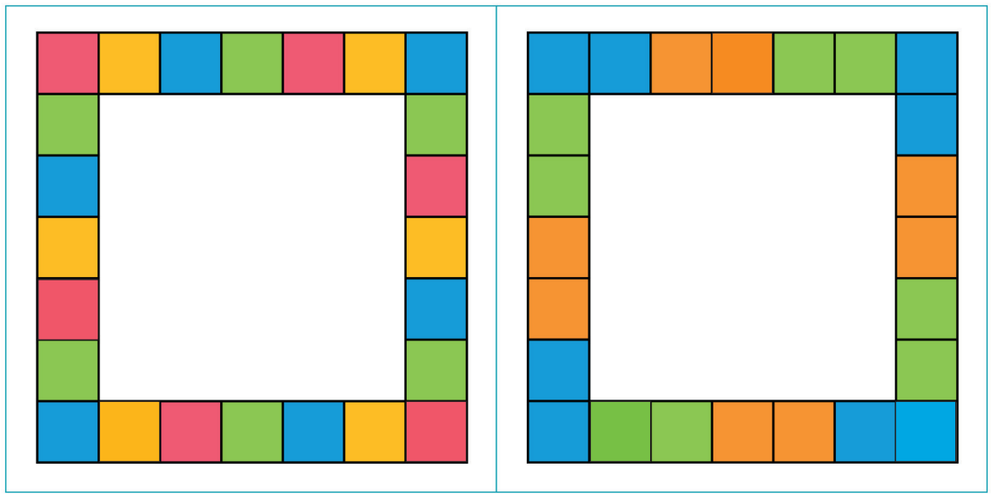

Lektionsserie 3: Räkna antal

Träna själv – Lektion 3

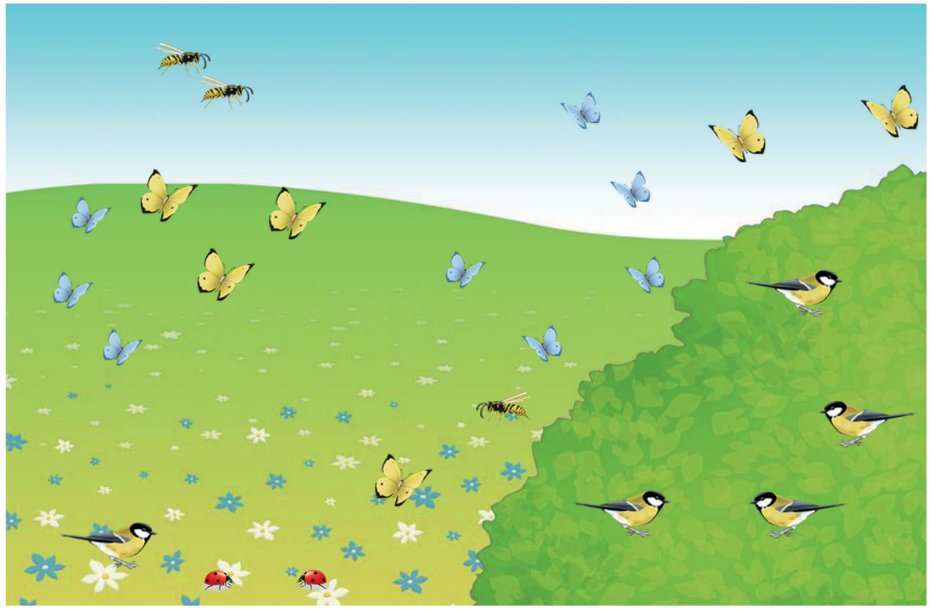

Hur många? Kryssa rätt antal rutor.

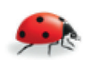	XX
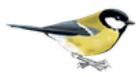	XXXXX
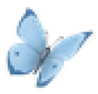	XXXXXXXX
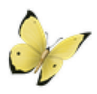	XXXXXX
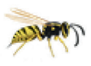	XXX

Dra streck mellan de som hör ihop.

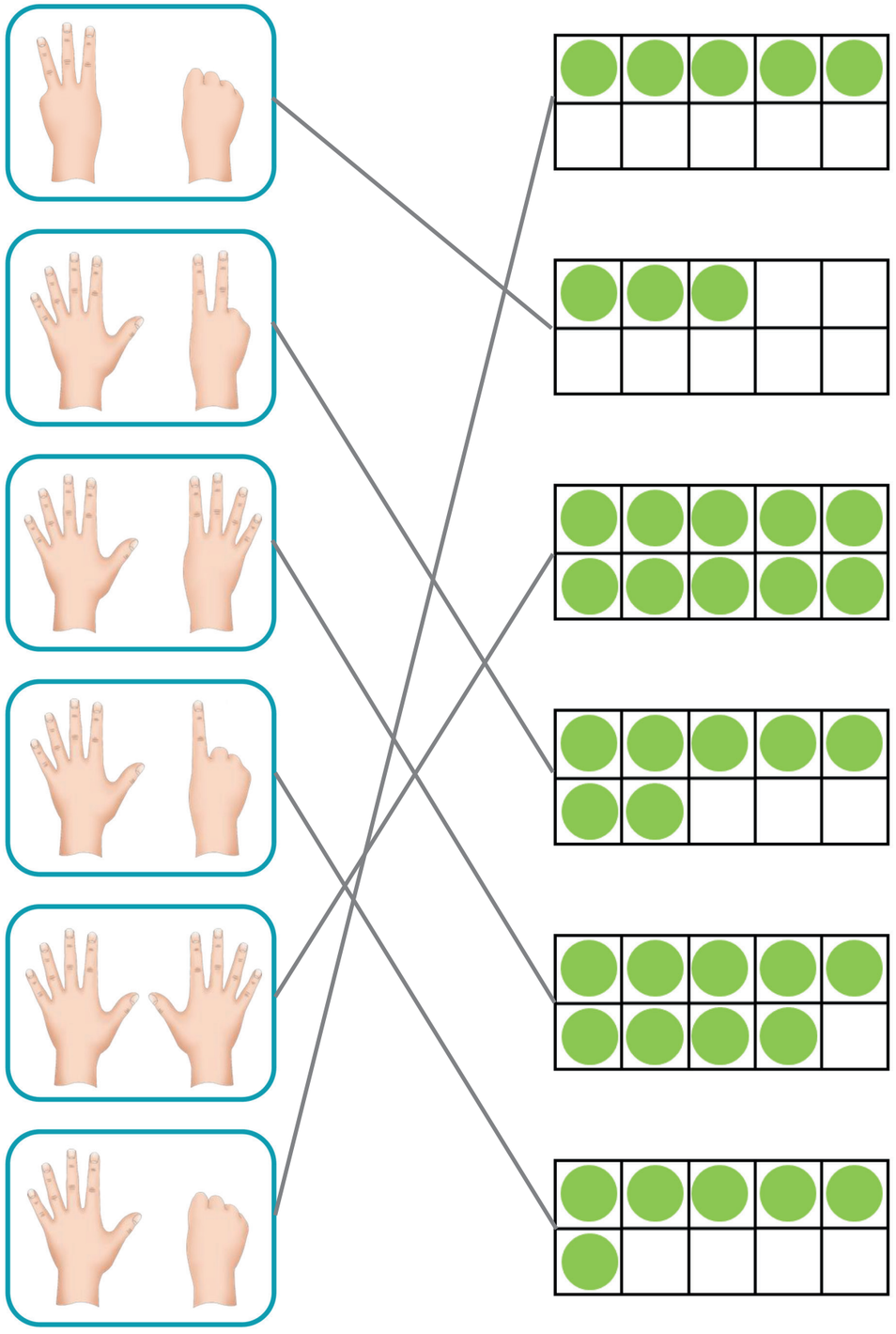

Rita rätt antal ringar.

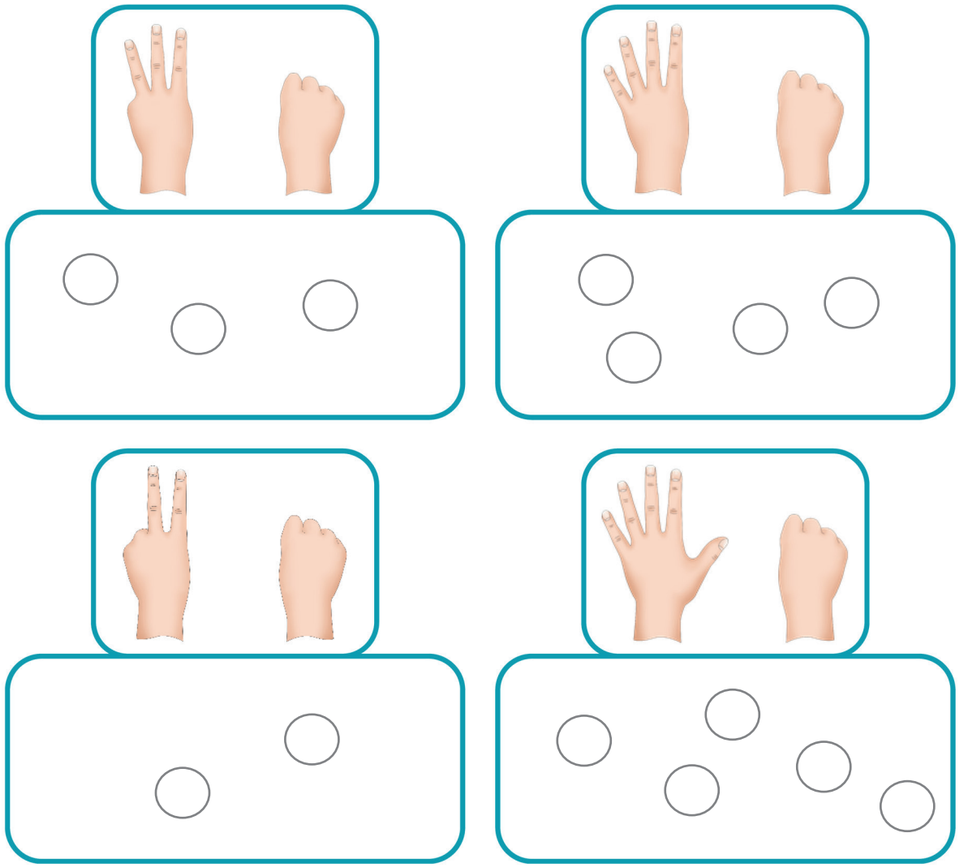

- Hur många saker? Räkna och kryssa rätt antal rutor.

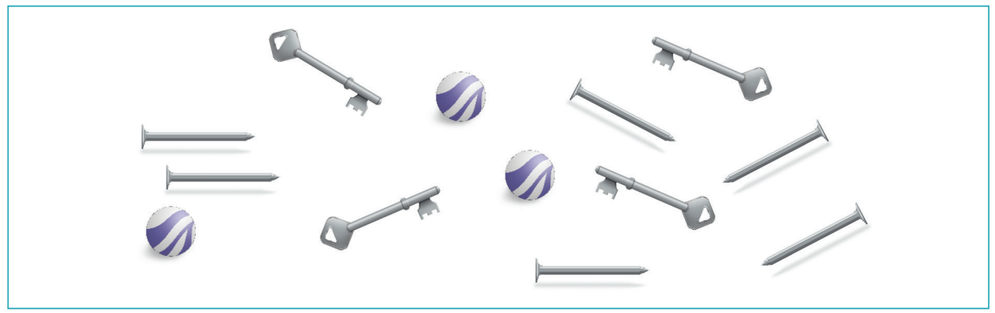

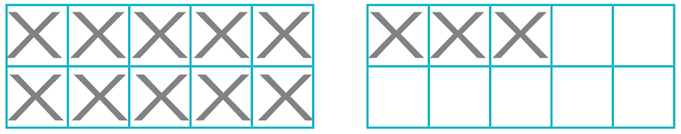

Lektionsserie 4: Känna igen antal

Träna själv – Lektion 3

Vilka hör ihop? Dra streck.

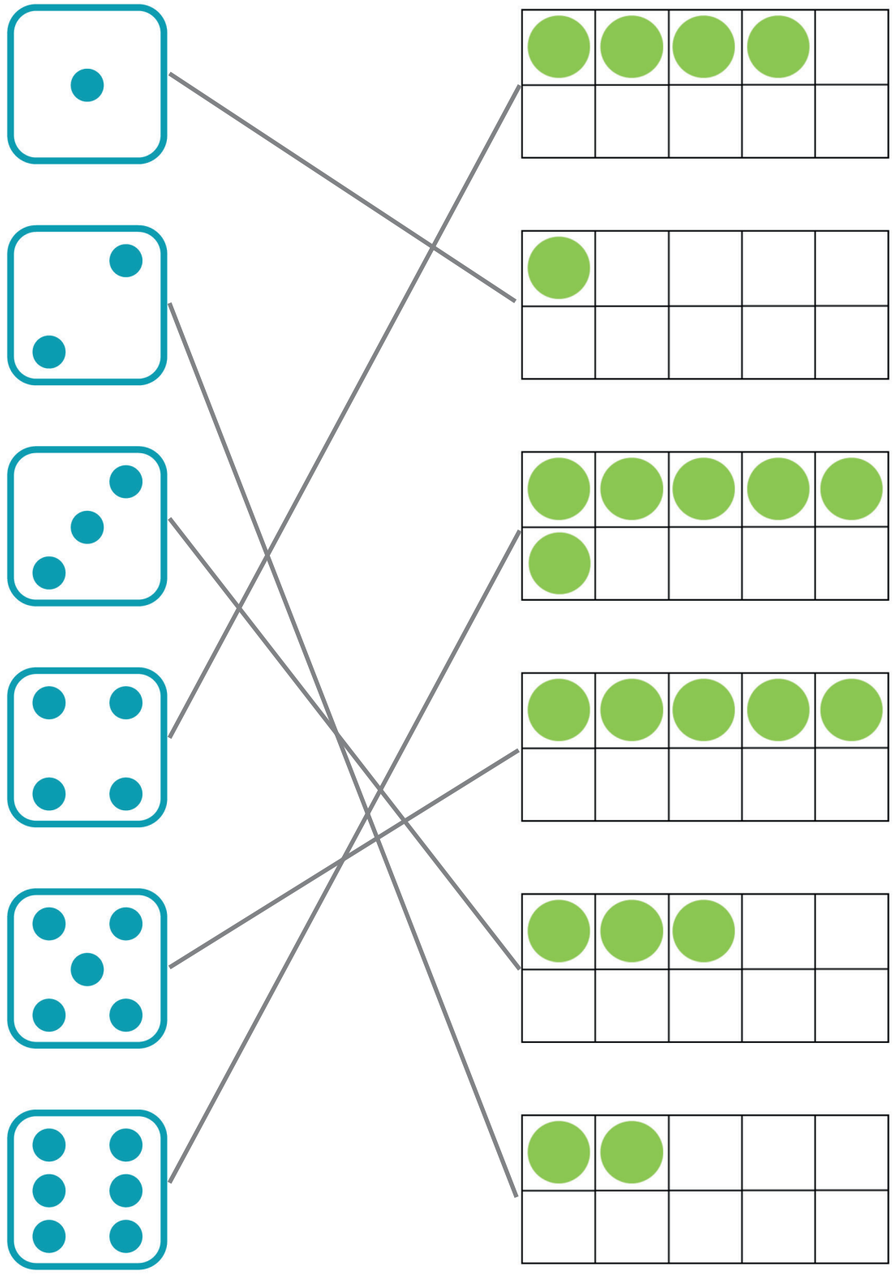

Rita tärningens sidor.

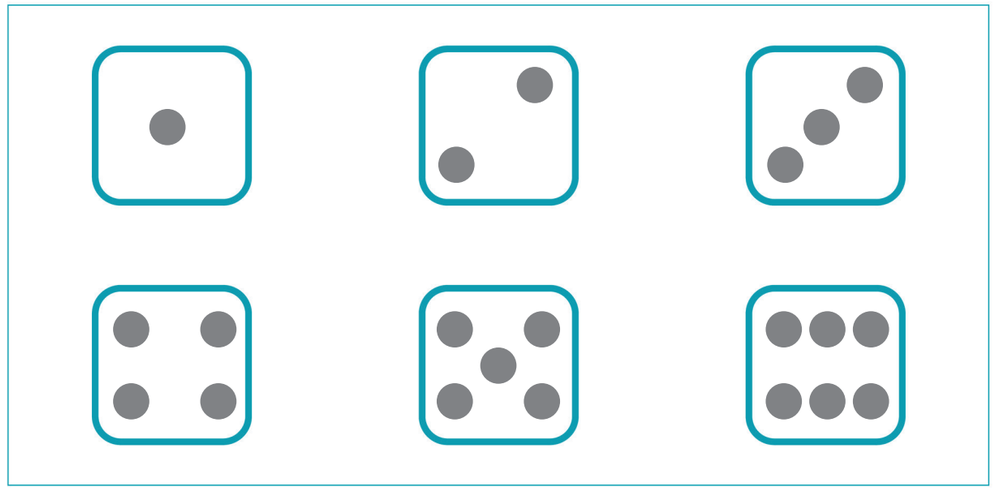

Slå en tärning. Gör lika många kryss.

Slag	Tärningen visar	**Exempel**
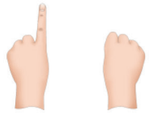		
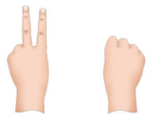		
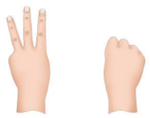		
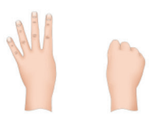		
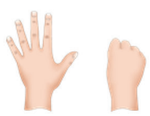		

Dra streck mellan de som hör ihop.

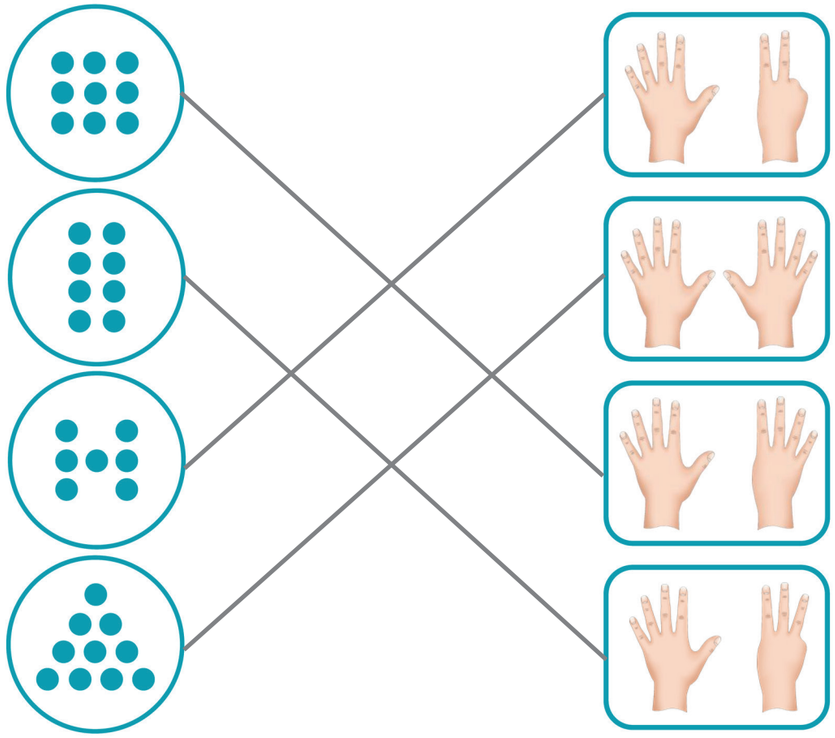

● Vad visar tärningarna tillsammans? Räkna och gör lika många kryss.

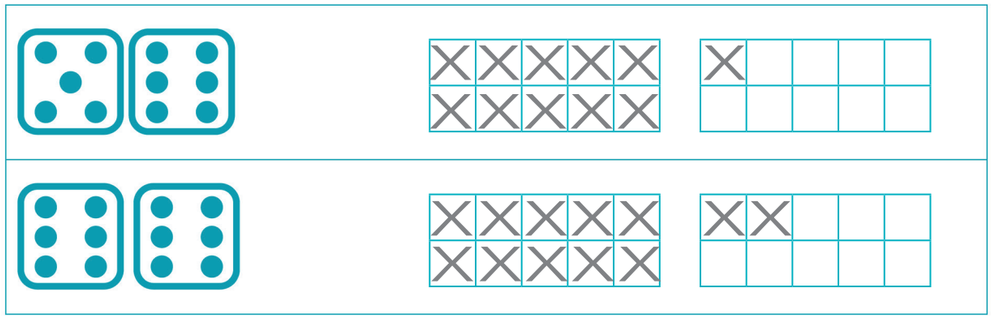

●● Vad visar tärningarna tillsammans? Räkna och gör lika många kryss.

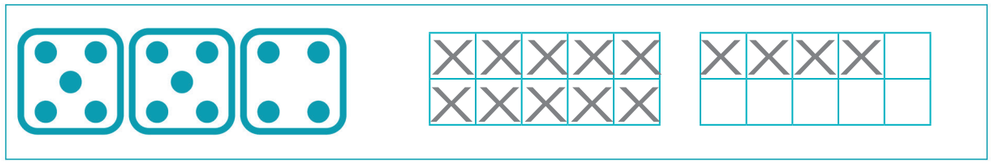

Lektionsserie 5: Jämföra antal

Lika eller olika många? – Lektion 2

Poäng

Träna själv – Lektion 3

Dra streck. Ringa in de som är **flest**.

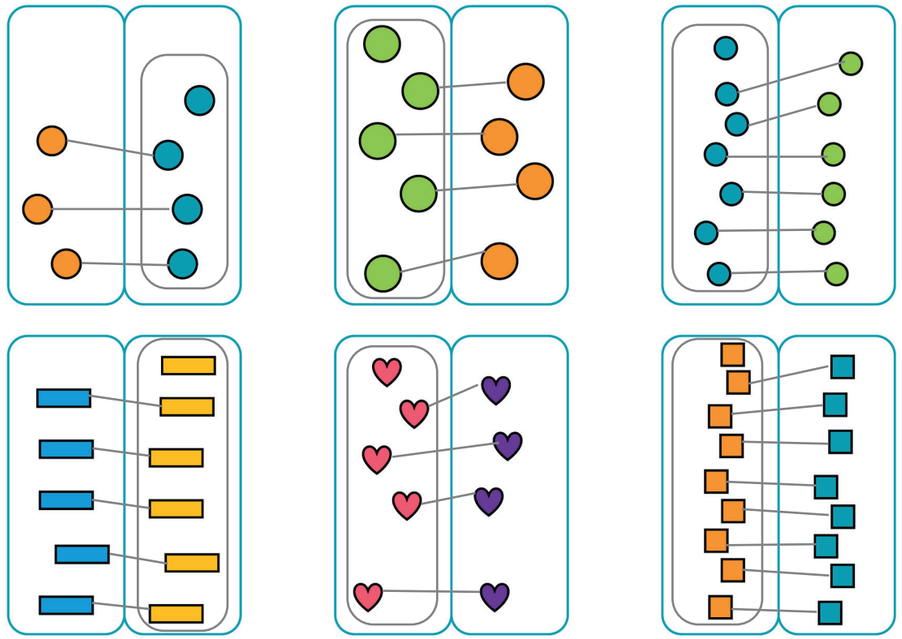

Dra streck. Ringa in de som är **färst**.

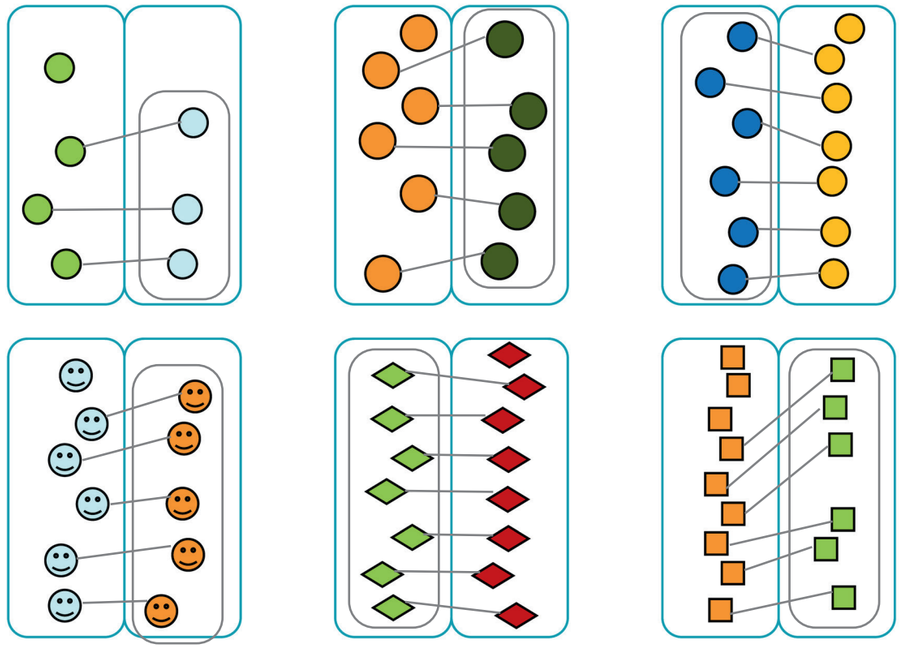

Rita så att det är **lika många**.

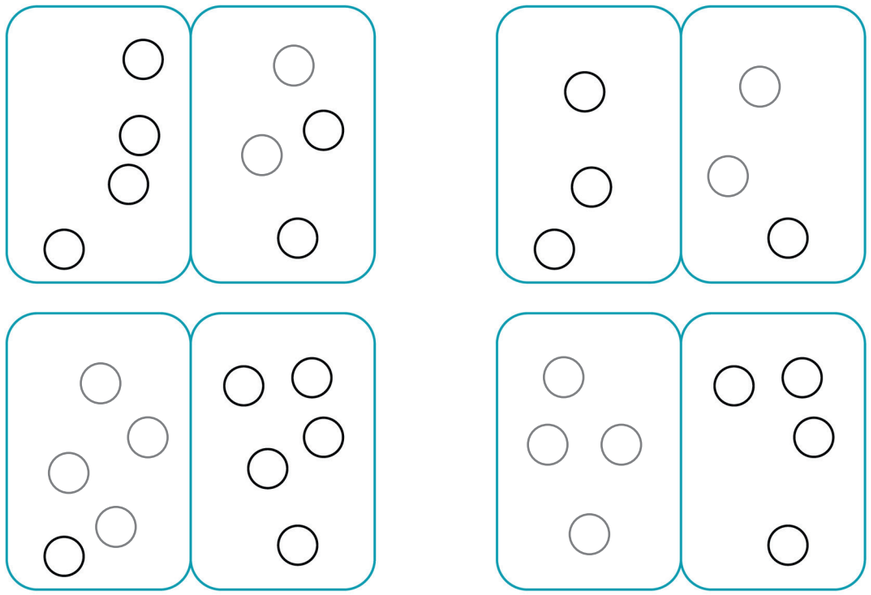

Rita **fler**. **Exempel**

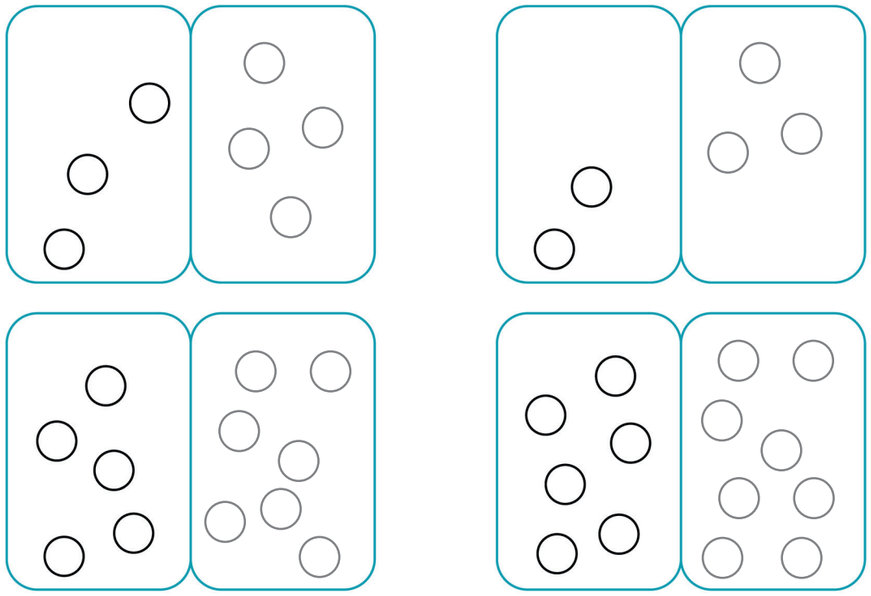

Rita **färre**. **Exempel**

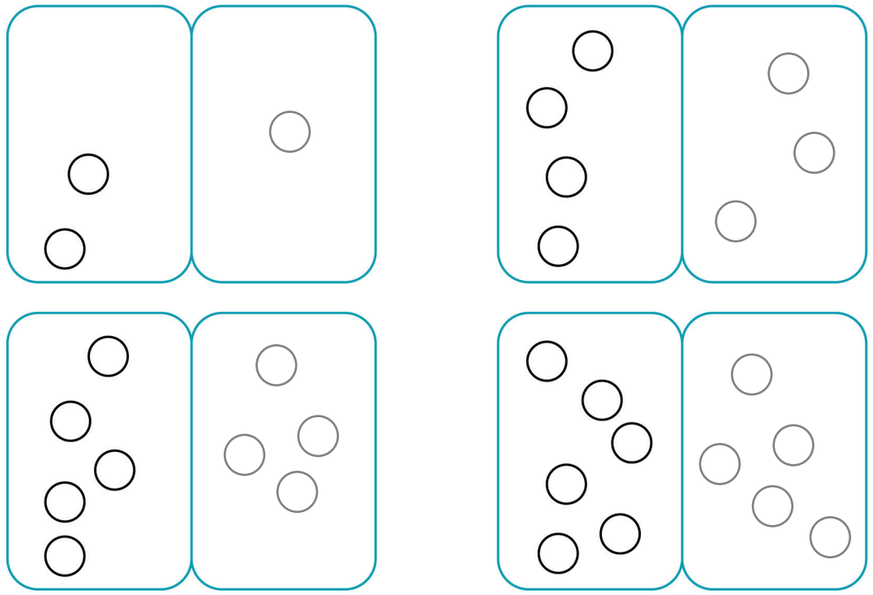

- Färst, flest och lika många.

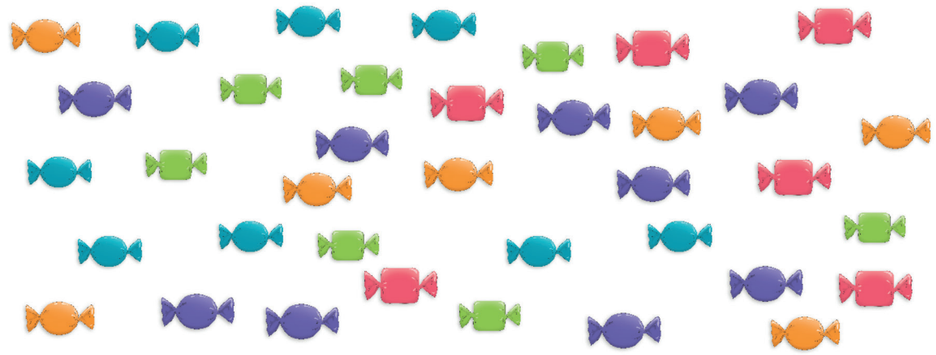

Rita färgen det är **flest** av.

Rita färgen det är **färst** av.

Rita färgerna som det är **lika många** av.

Rita fler och färre – Lektion 4

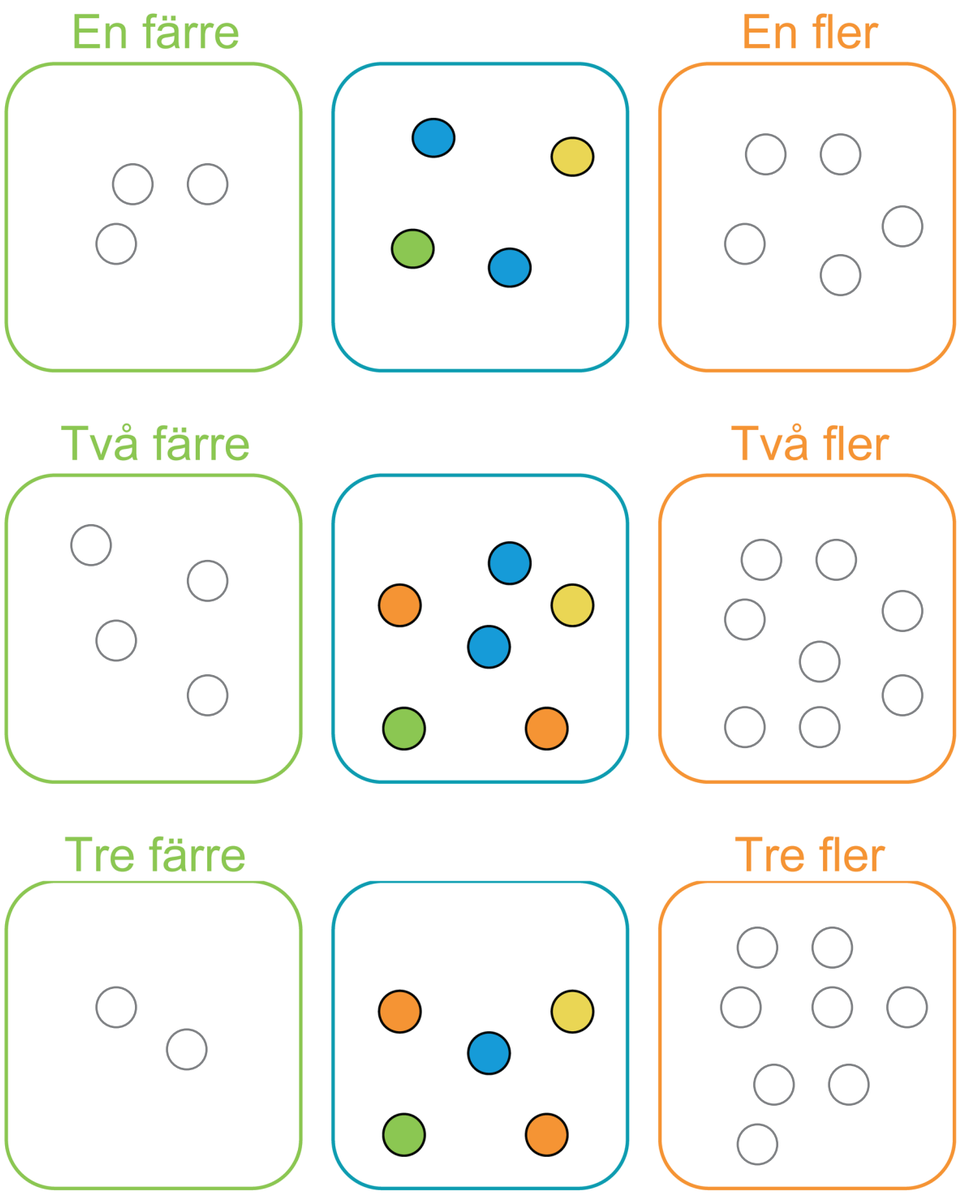

Lektionsserie 6: Antal, siffror och talen 0–5

Träna själv – Lektion 1

Hur många?

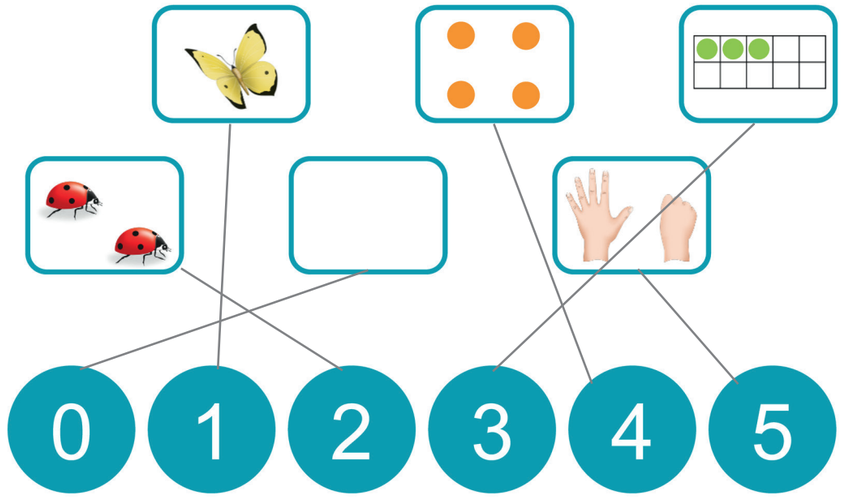

Hur många? Ringa in rätt tal.

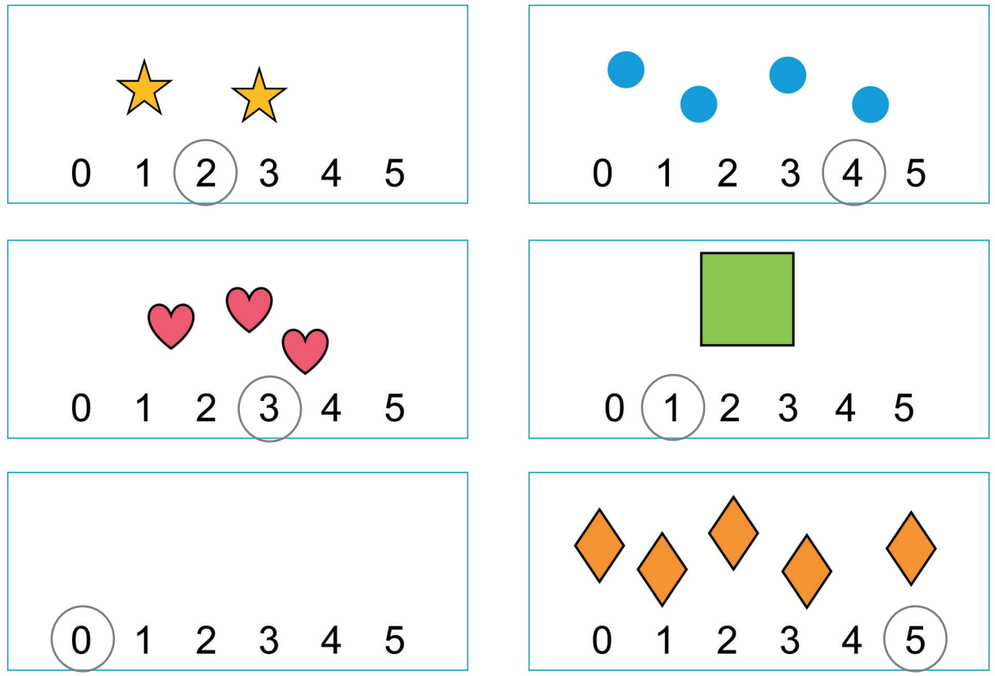

Träna själv – Lektion 3

Skriv siffran.

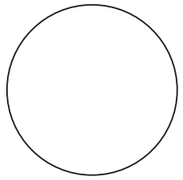

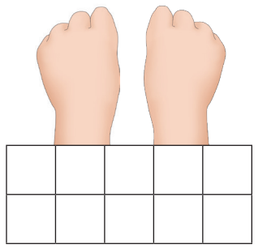

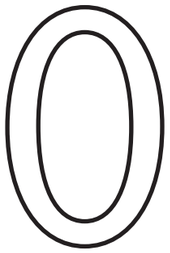

Talet 0

0 Skriv siffran 0.

0

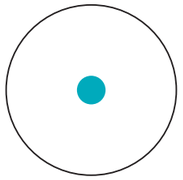

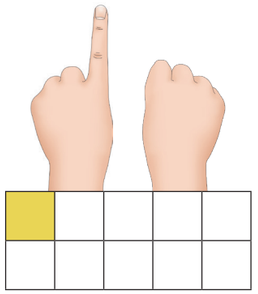

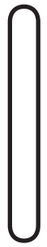

Talet 1

1 Skriv siffran 1.

1

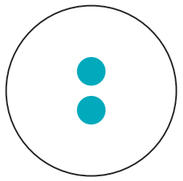

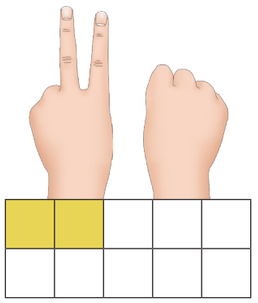

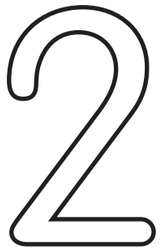

Talet 2

2 Skriv siffran 2.

2

Skriv siffran.

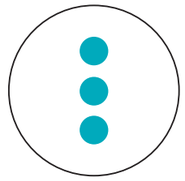

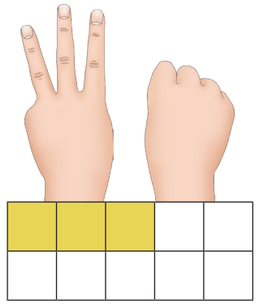

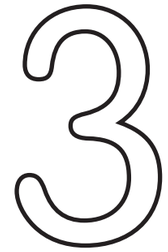

Talet 3

3 Skriv siffran 3.

3

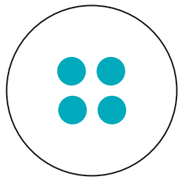

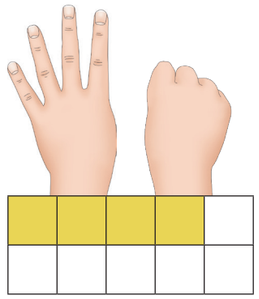

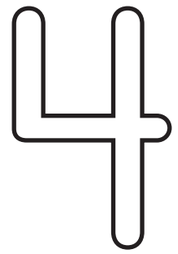

Talet 4

4 Skriv siffran 4.

4

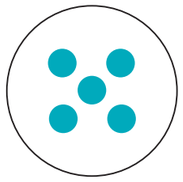

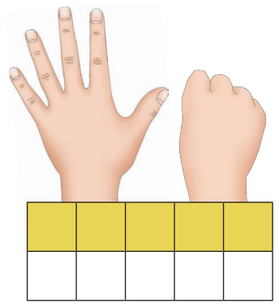

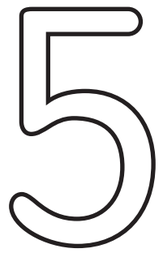

Talet 5

5 Skriv siffran 5.

5

Hur många? Skriv.

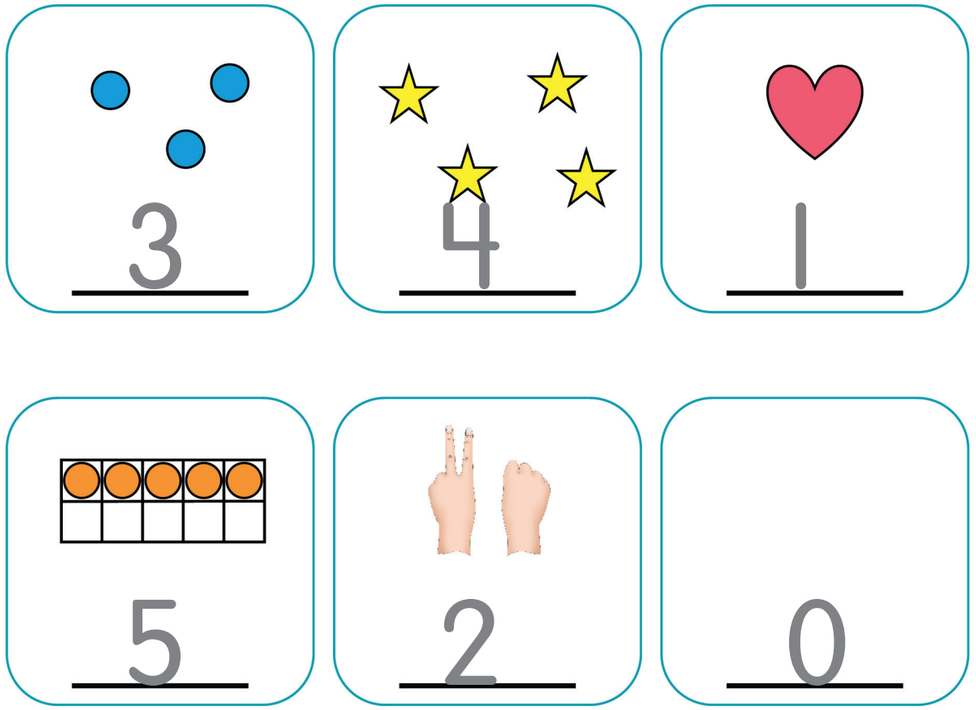

Hur många? Skriv.

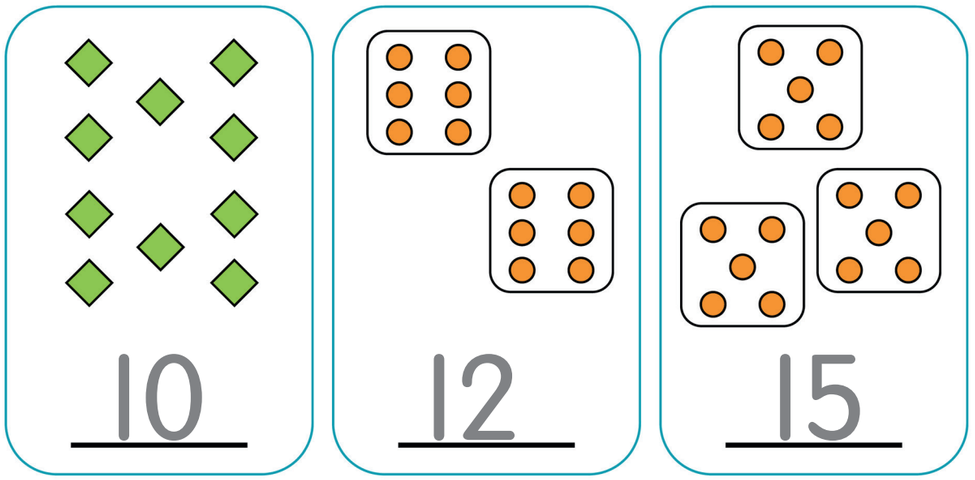

Lektionsserie 7: Antal, siffror och talen 6–10

Träna själv – Lektion 1

Hur många? Dra streck.

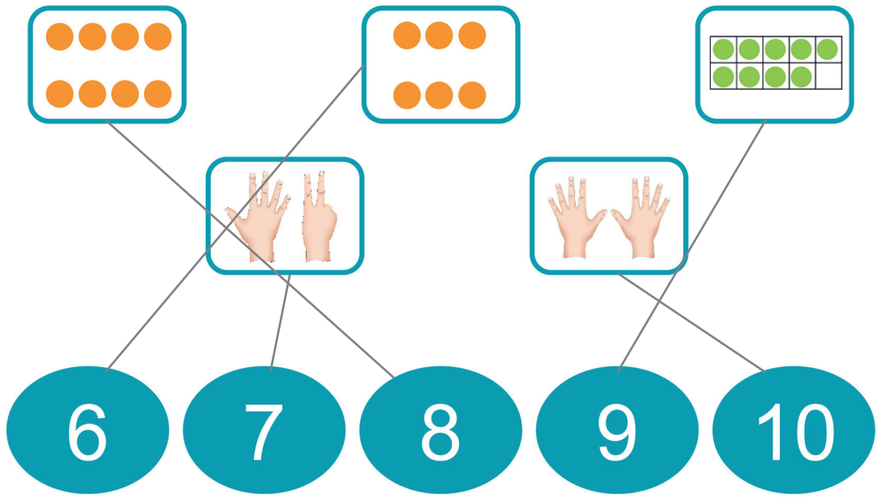

Ringa in antalet.

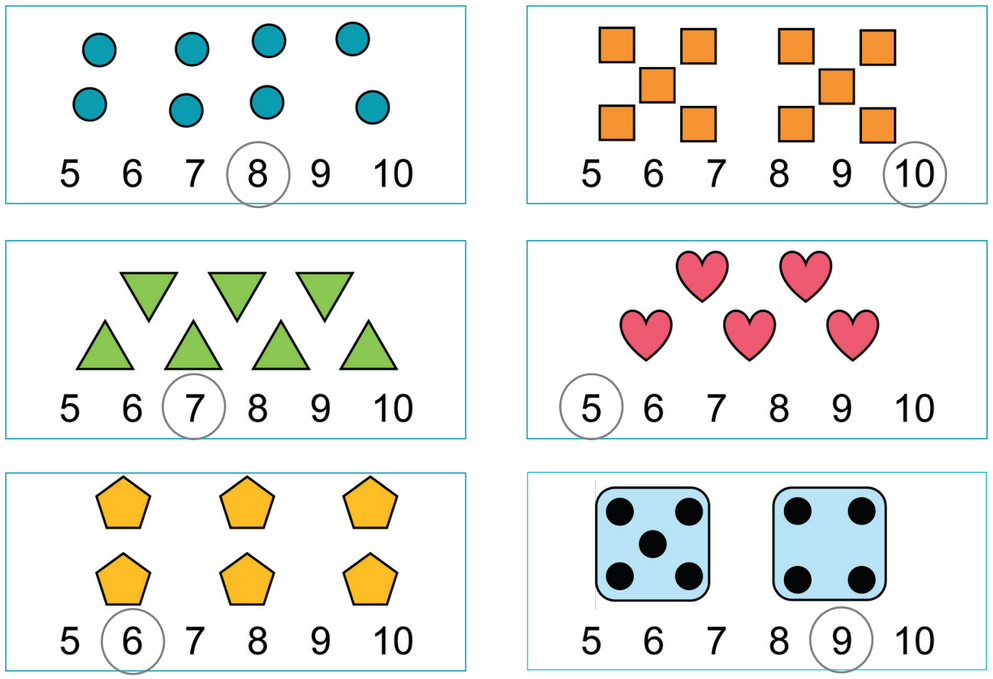

Träna själv – Lektion 3

Skriv siffran.

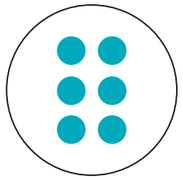

Talet 6

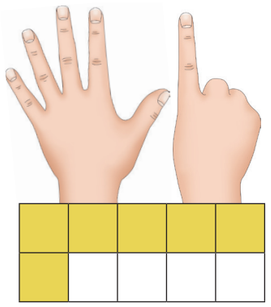

6 Skriv siffran 6.

6

Talet 7

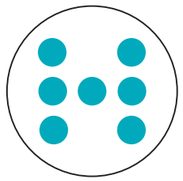

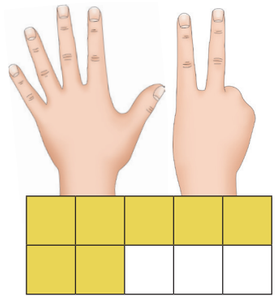

7 Skriv siffran 7.

7

Talet 8

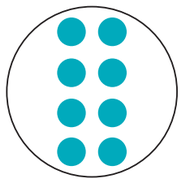

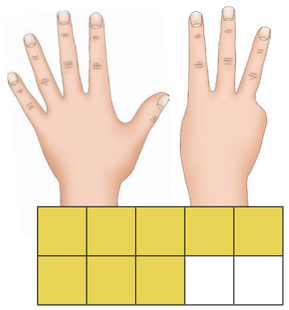

8 Skriv siffran 8.

8

Skriv siffran.

Talet 9

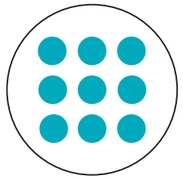

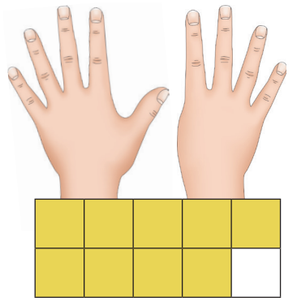

9 Skriv siffran 9.

9

Hur många? Skriv talet.

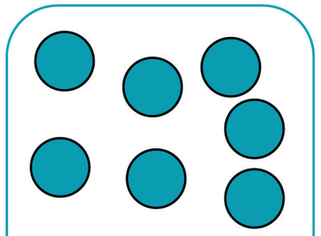

7

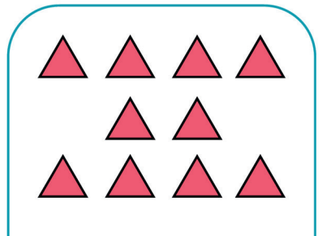

10

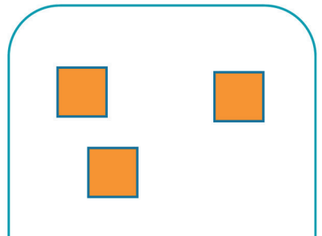

3

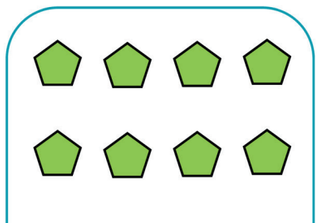

8

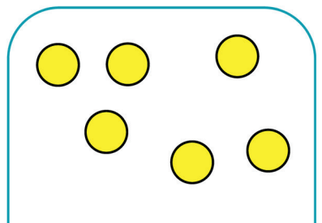

6

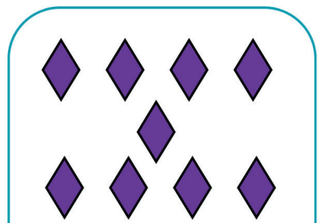

9

Hur många? Skriv talet.

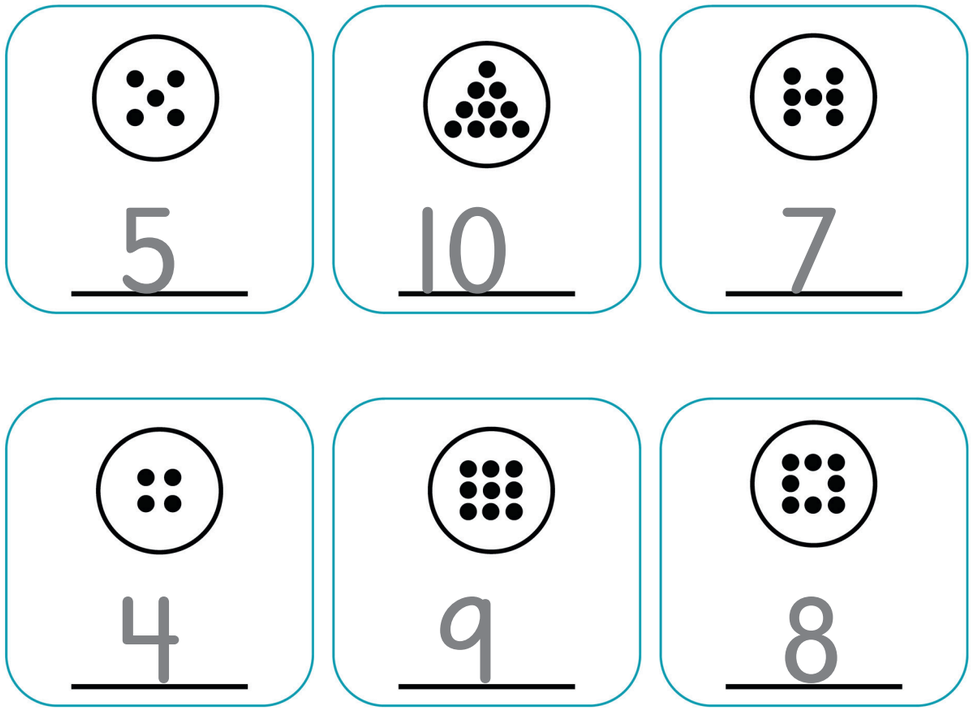

Hur många? Skriv talet.

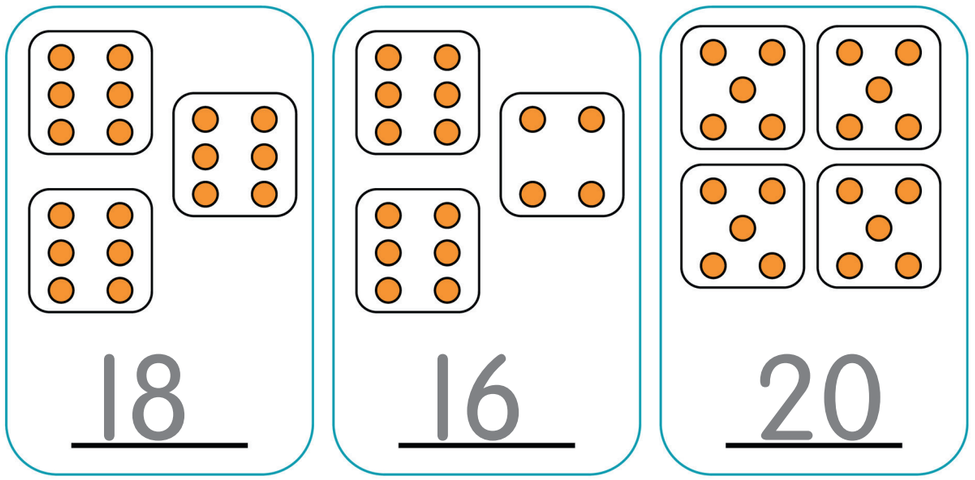

Lektionsserie 8: Stapeldiagram

Träna själv – Lektion 3

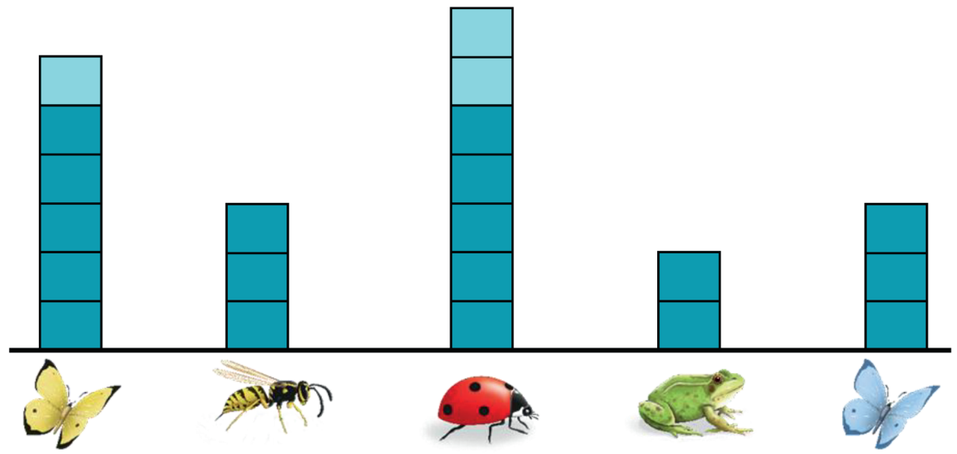

Hur många? Skriv.

6 3 7 2 3

Flest? Ringa in.

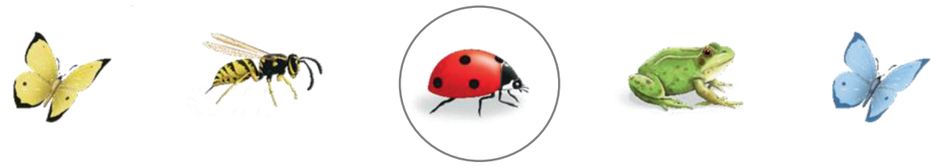

Färst? Ringa in.

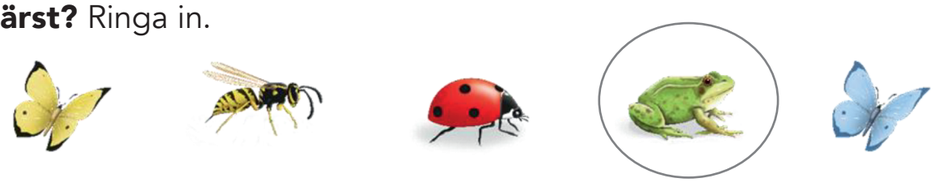

Lika många? Ringa in.

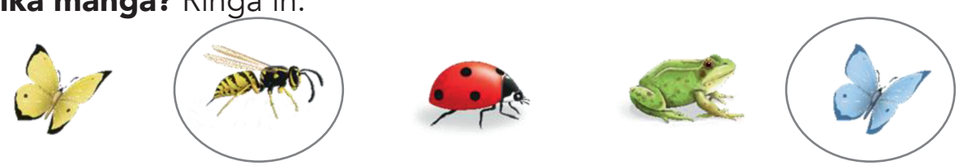

Hur många? Räkna och måla lika många rutor.

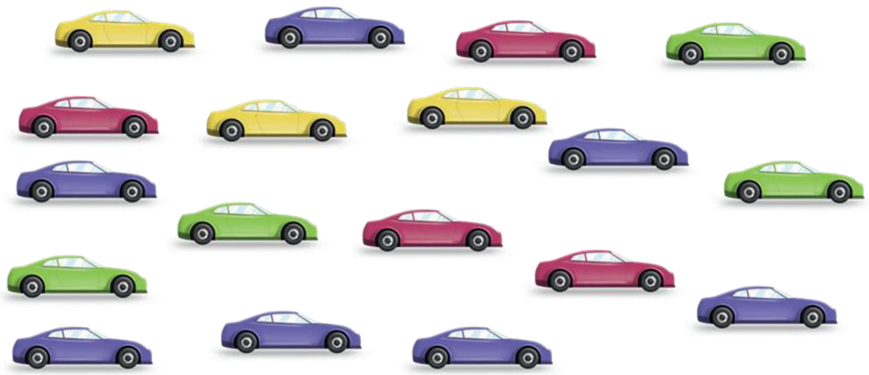

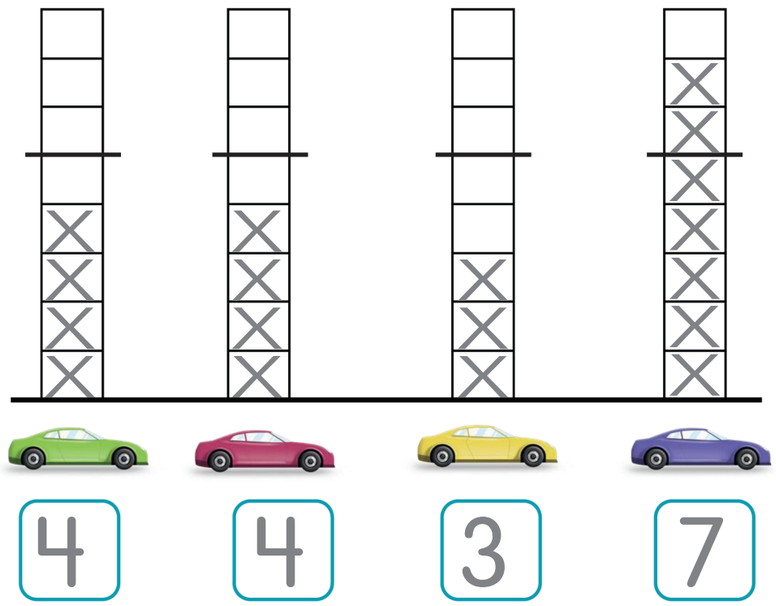

Flest? Ringa in.

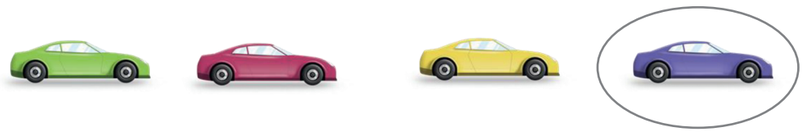

Färst? Ringa in.

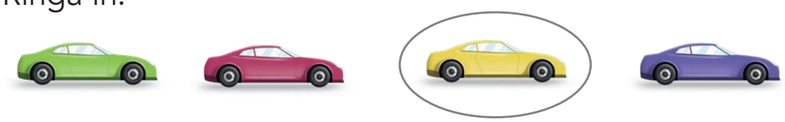

Hur många? Räkna och måla lika många rutor.

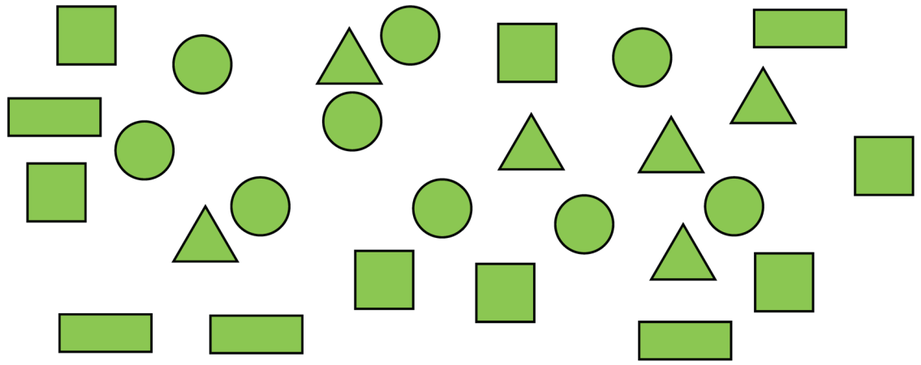

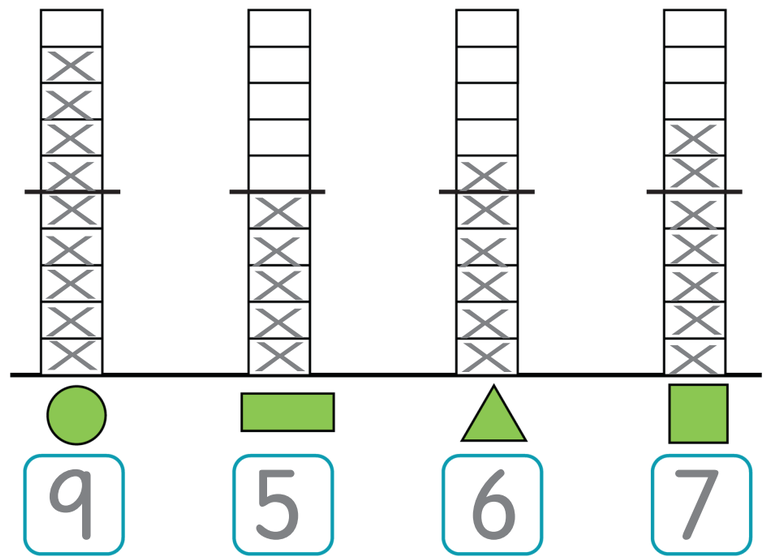

Hur många **fler** ● än ■? 2

Hur många ▬ **färre** än ▲? 1

Lektionsserie 9: Ordningstal

Vilken plats i bilkön? – Lektion 1

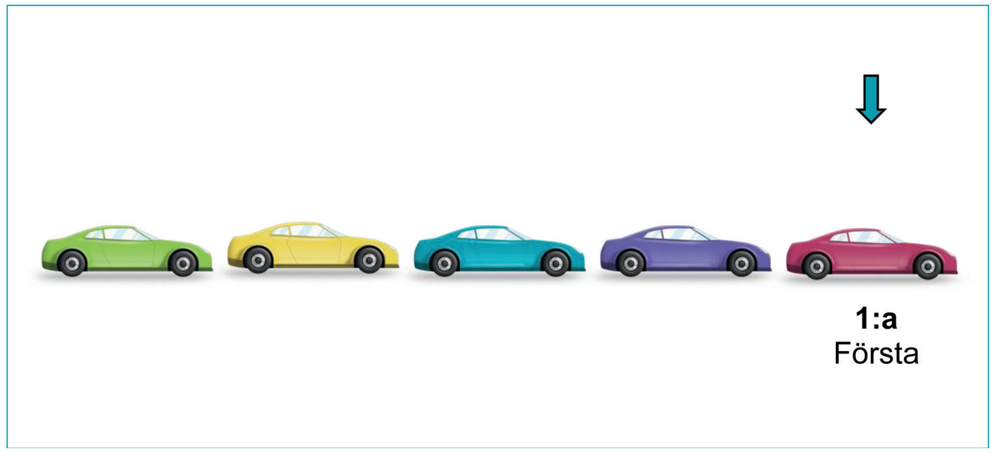

Bollar – Lektion 1

Måla 2 bollar.

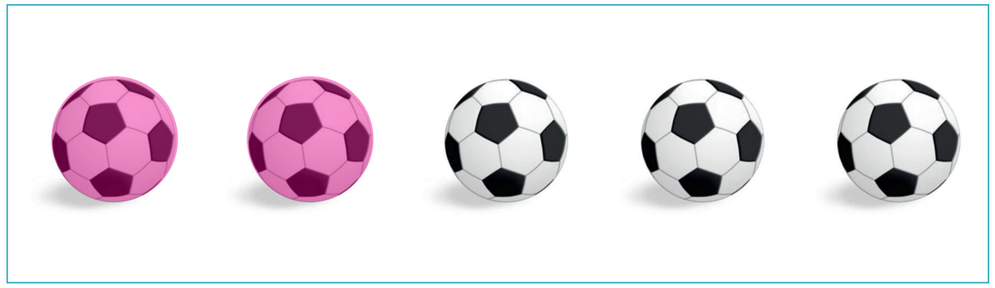

Måla den 2:a bollen.

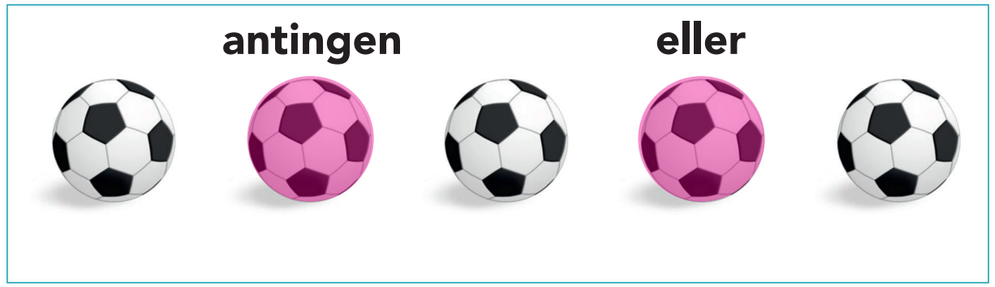

Träna själv – Lektion 3

Måla den 4:e vagnen.

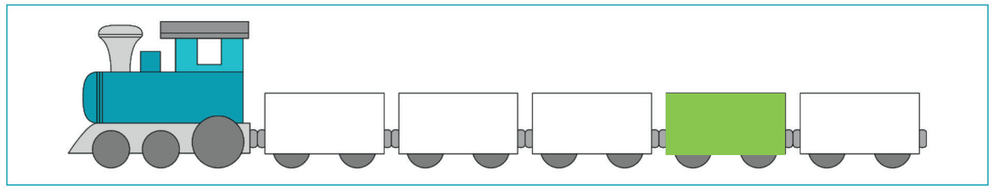

Måla 4 vagnar.

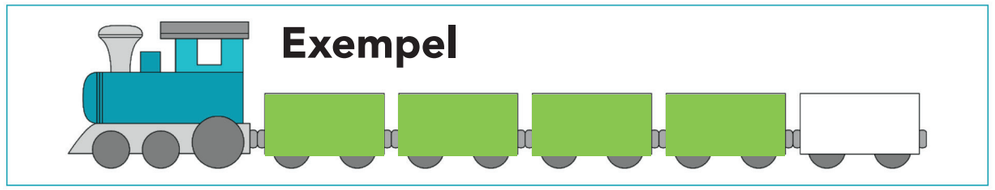

Måla den 1:a vagnen.

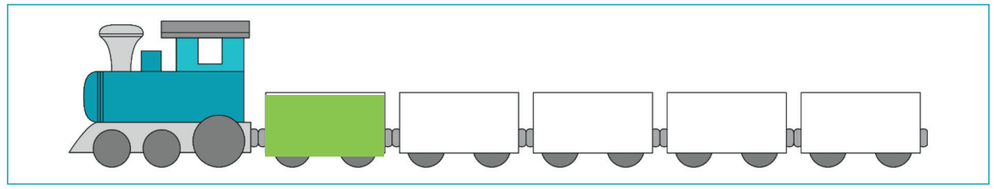

Måla den 5:e vagnen.

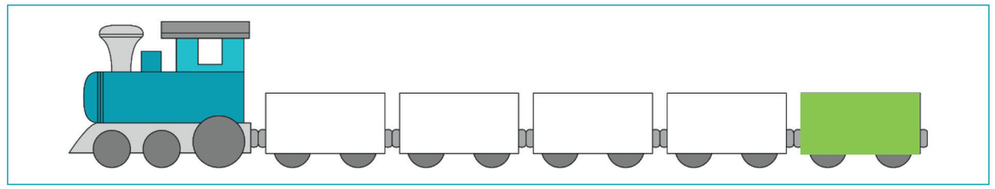

Måla 3 vagnar.

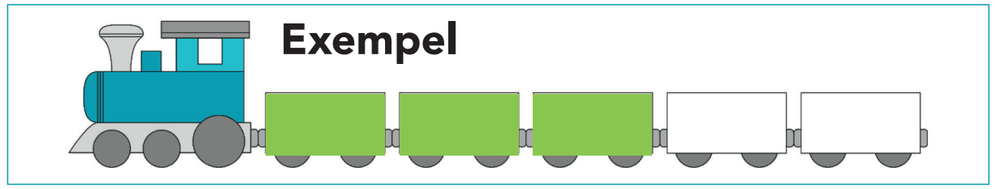

Måla den 2:a vagnen grön. Måla den 5:e vagnen blå.

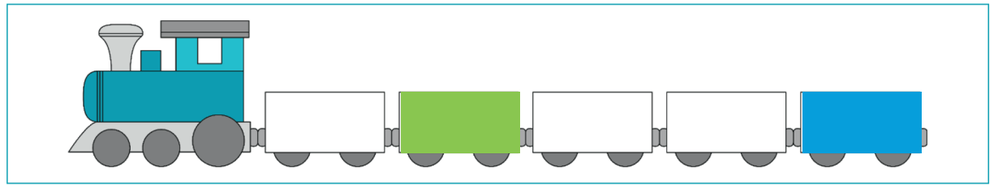

Måla 2 vagnar gröna. Måla 1 vagn blå.

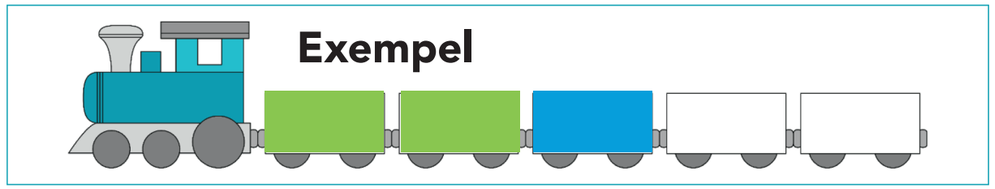

Måla den 1:a och den 3:e vagnen röd.

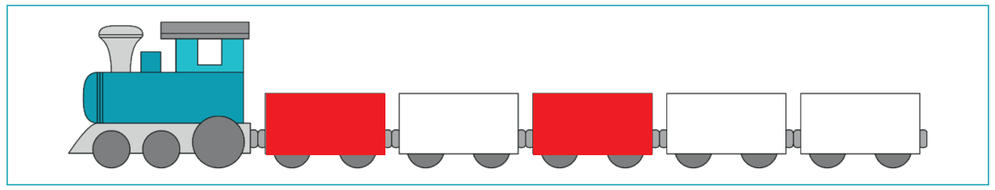

- Färglägg pärlorna i halsbandet.

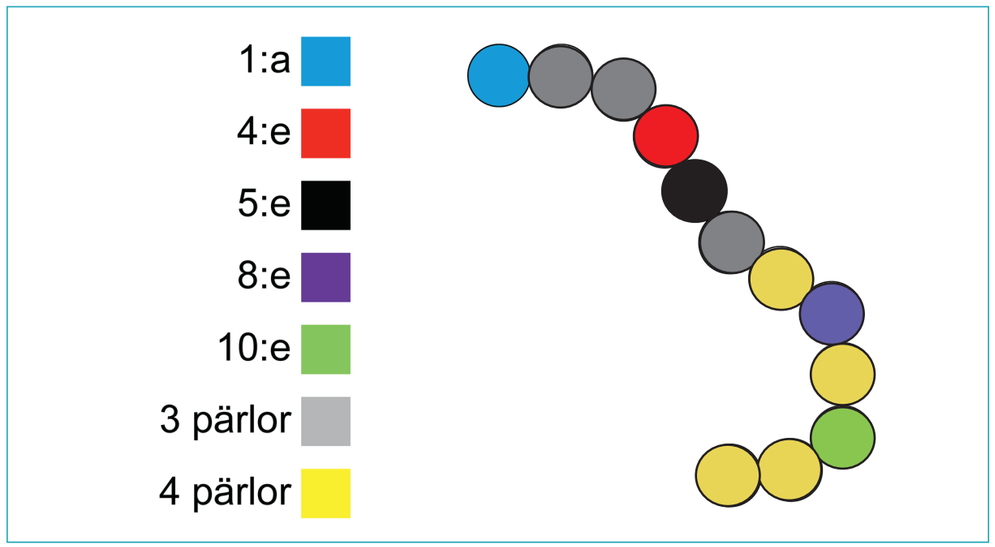

Lektionsserie 10: Upptäcka talraden

Träna själv – Lektion 3

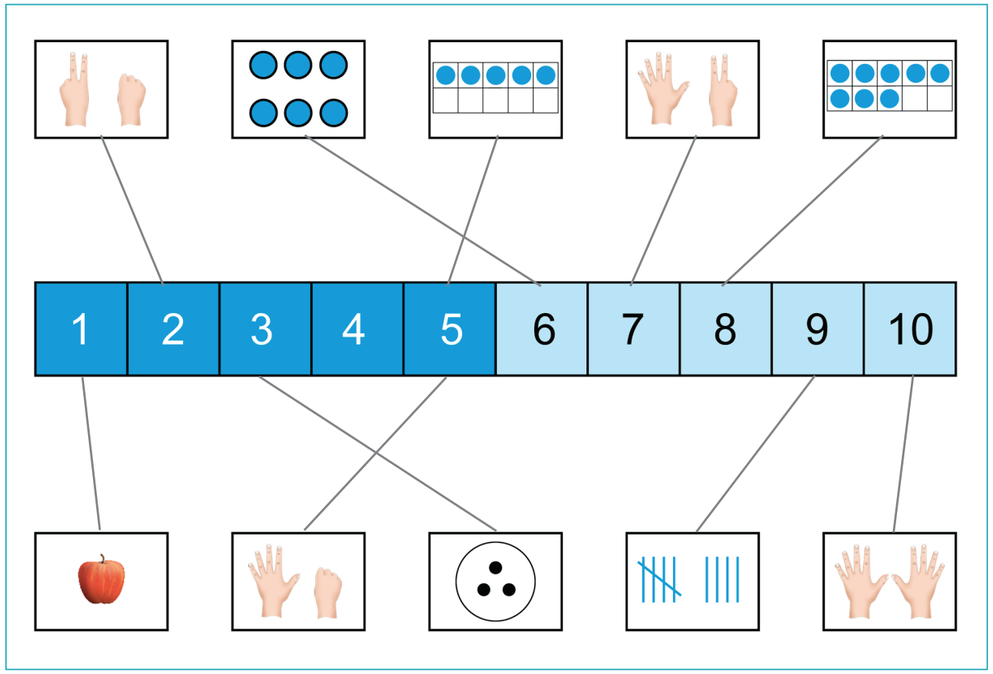

Para ihop tal och antal. Dra streck.

Skriv talraden 1–10.

1 2 3 4 5 6 7 8 9 10

Dra streck från prick till prick. Gå i rätt ordning från 1 till 10.

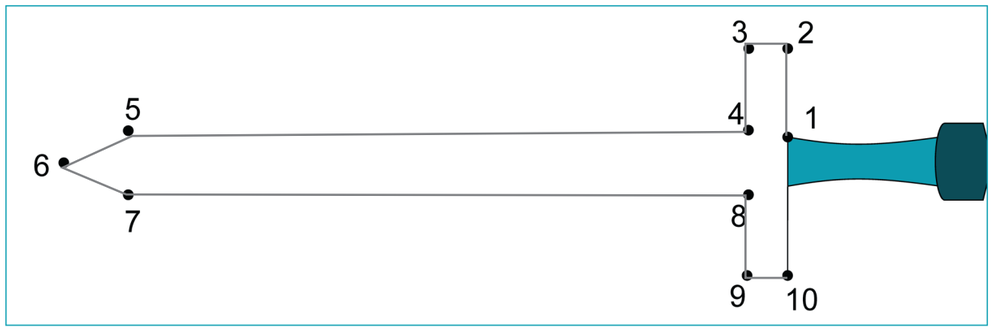

Dra streck från prick till prick. Gå från 1 till 10.

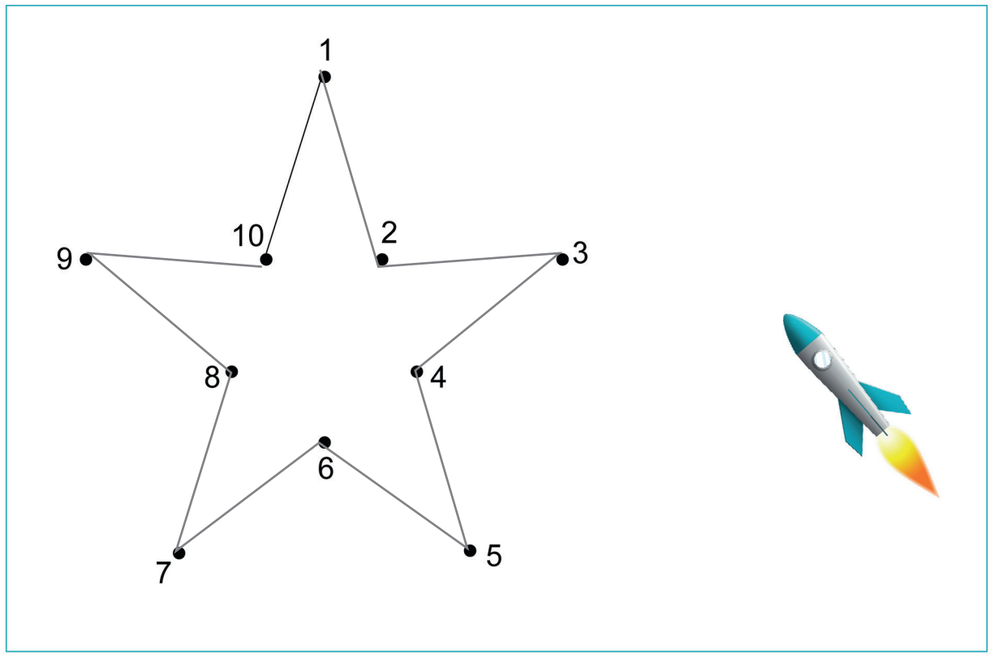

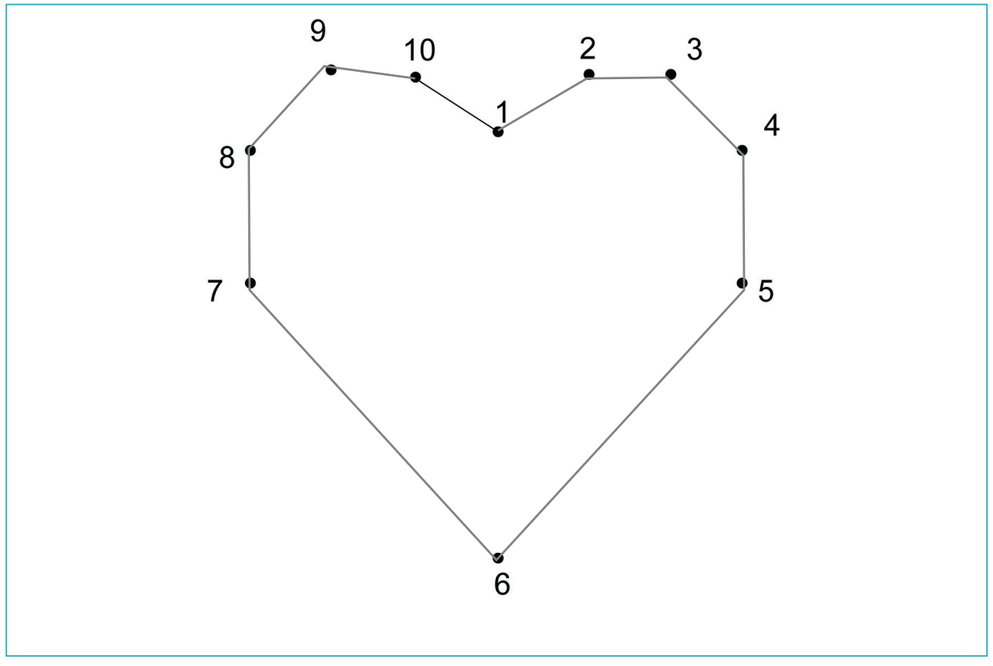

Lektionsserie 10

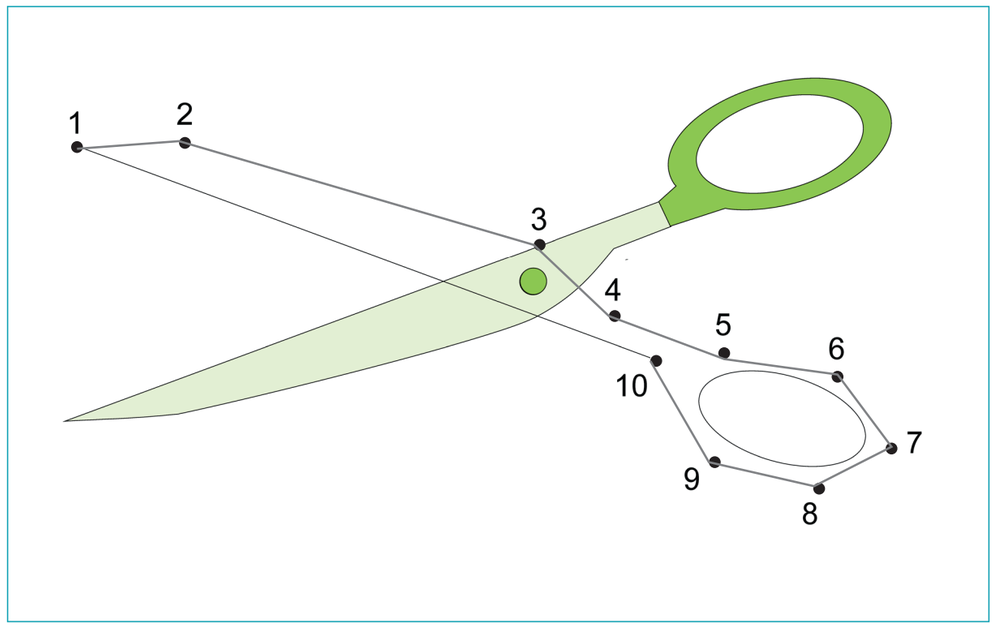

Dra streck från prick till prick. Gå från 1 till 10.

Skriv talen som saknas i talraden.

1	2	3	4	5	6	7	8	9	10

- Skriv talen som saknas.

1	2	3	4	5	6	7	8	9	10
11	12	13	14	15	16	17	18	19	20

Räkna vidare, uppåt och nedåt – Lektion 4

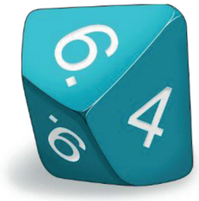

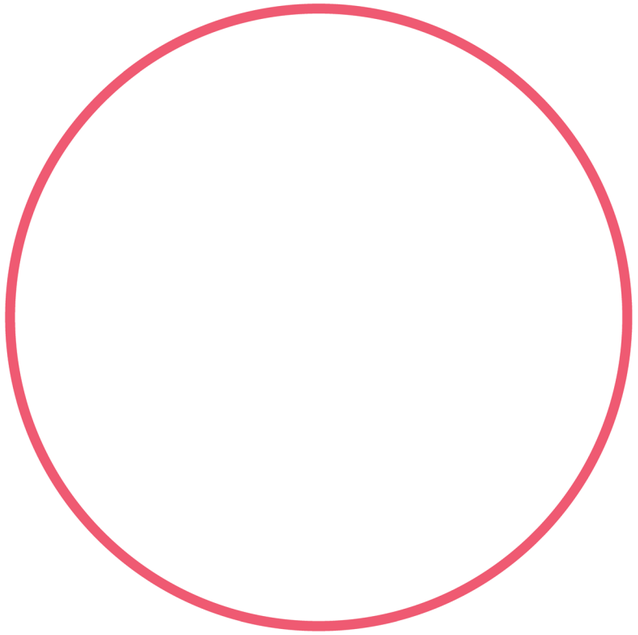

1	2	3	4	5	6	7	8	9	10

Lektionsserie 11: Talens grannar

Träna själv – Lektion 3

Skriv talets grannar.

1	2	3

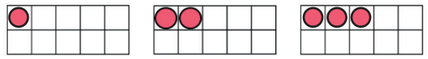

3	4	5

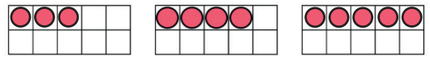

7	8	9

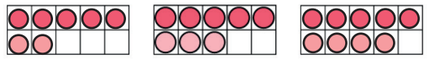

4	5	6

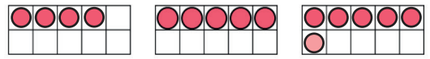

2	3	4

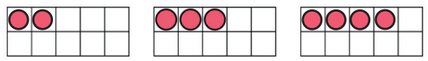

8	9	10

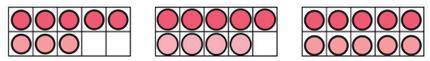

6	7	8

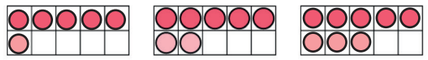

5	6	7

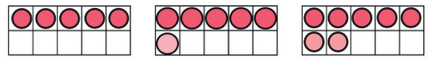

Skriv talets grannar och grannars grannar.

2	3	4	5	6

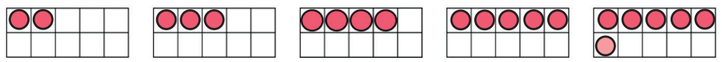

Vilka är talets grannar? Dra streck.

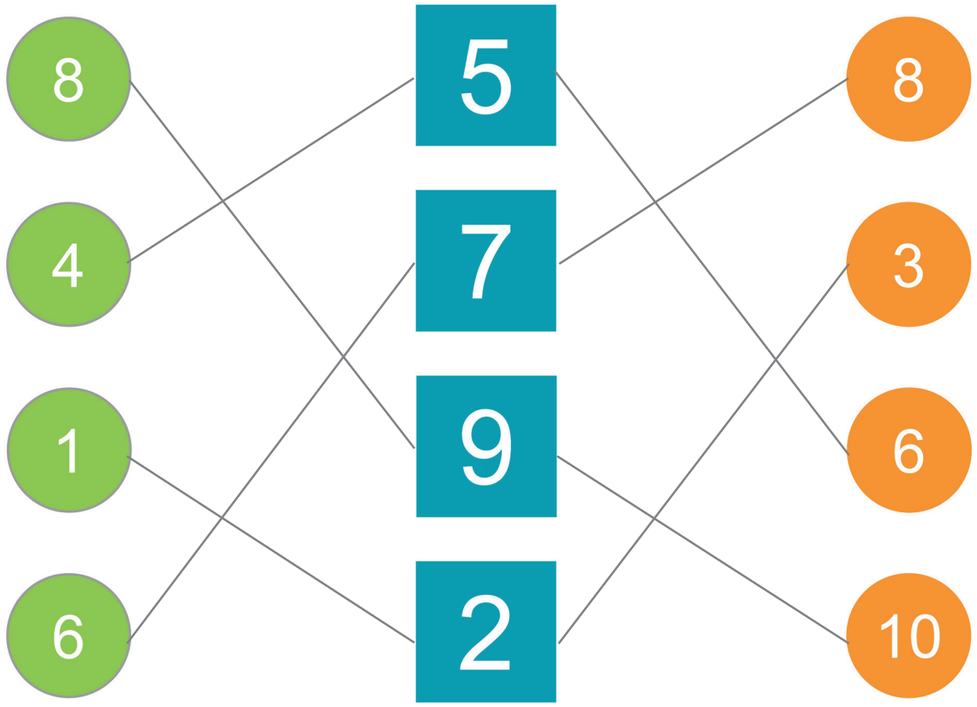

Vilka är talets grannars grannar? Dra streck.

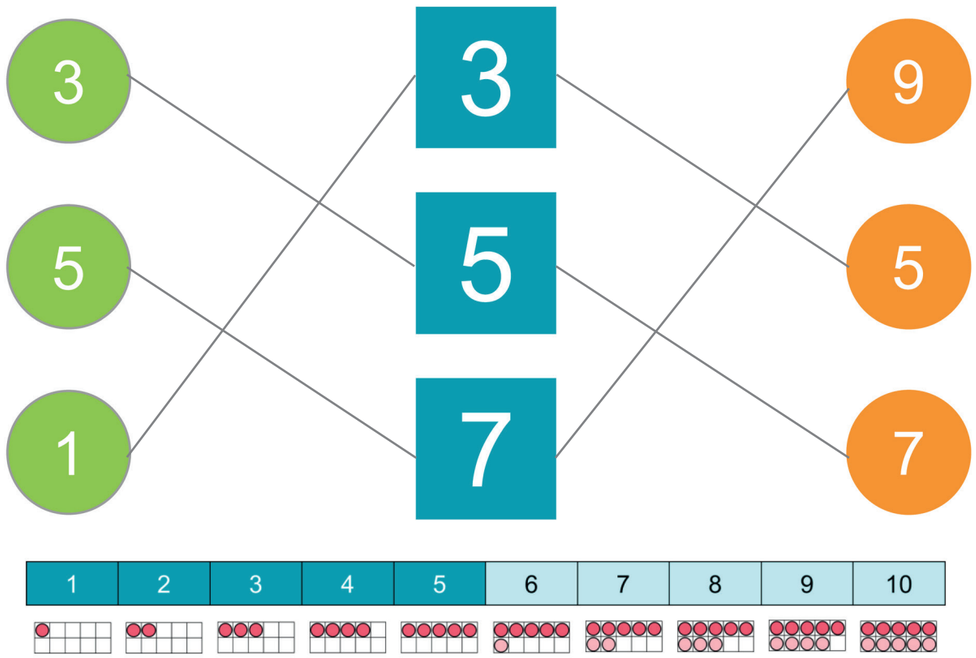

Skriv talets grannar.

7	8	9
3	4	5

4	5	6
8	9	10

Skriv talets granne och grannars grannar.

5	6	7	8	9
1	2	3	4	5

Skriv talets grannar.

9	10	11
11	12	13
15	16	17
10	11	12

14	15	16
16	17	18
12	13	14
18	19	20

Lektionsserie 12: Ankartalen 5 och 10

Hästar i stallet – Lektion 1

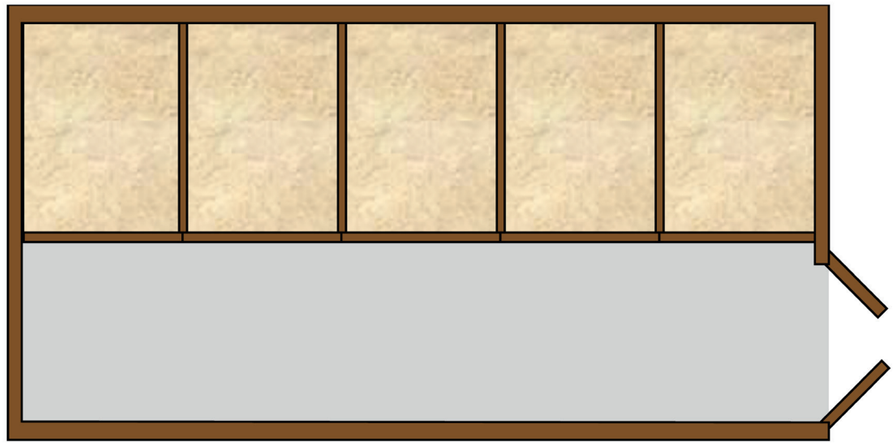

Träna själv – Lektion 3

Rita talen i 5-rutan.

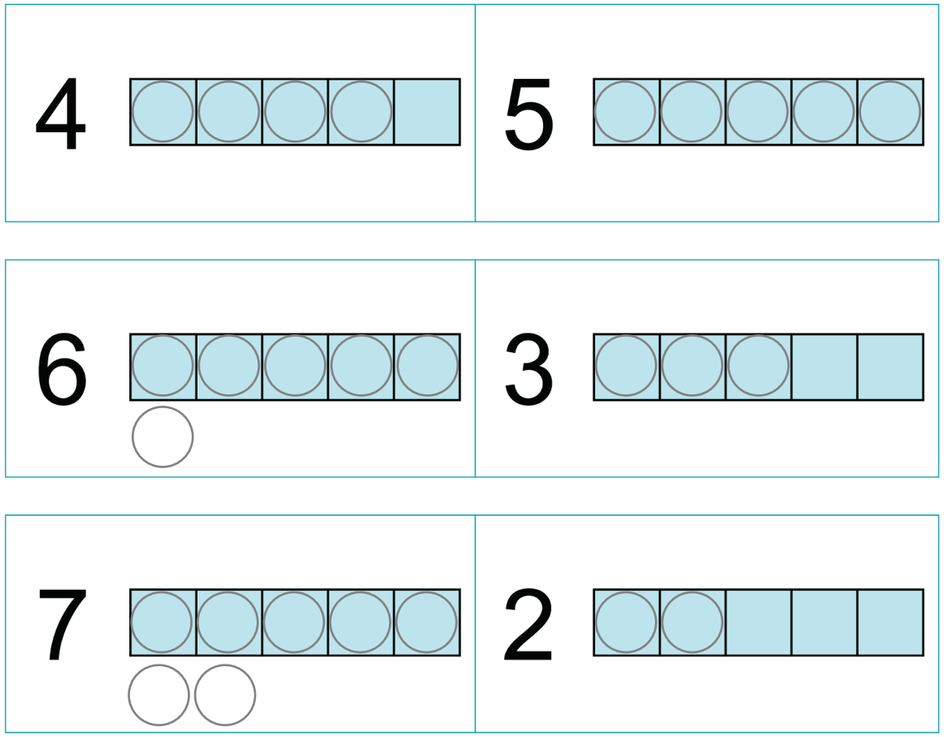

Vilka hör ihop? Dra streck.

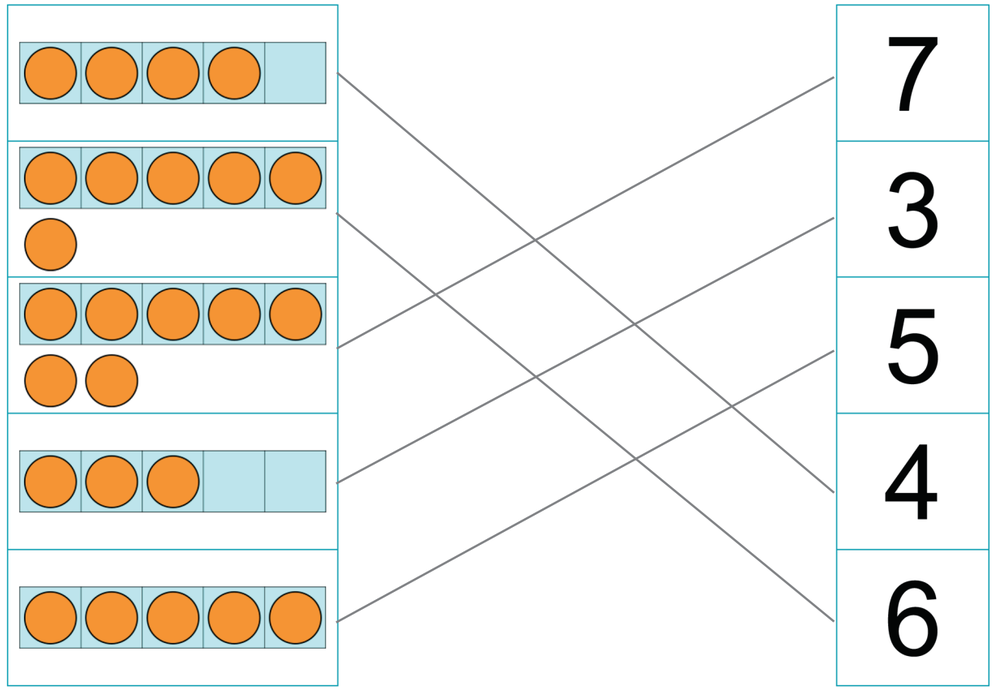

Skriv talet på rätt plats i talraden.

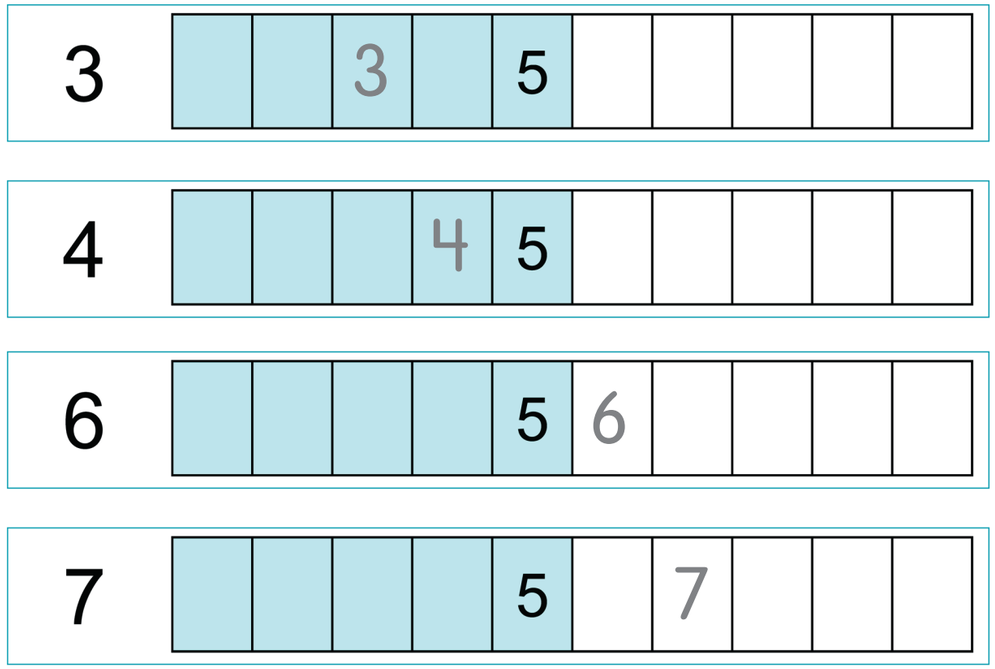

Skriv talen på rätt plats i talraden.

1	1				5					

8					5			8		

- Vilket tal? Skriv.

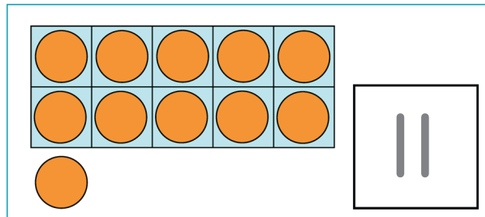

11

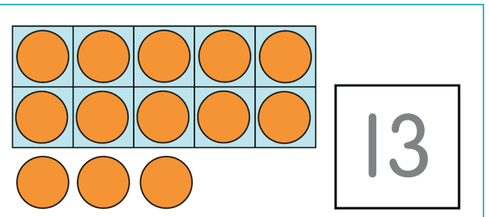

13

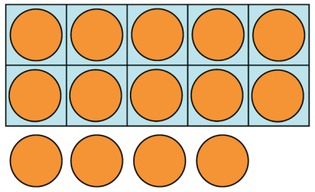

14

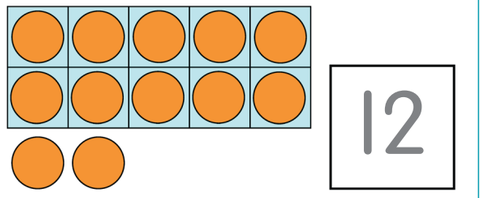

12

Talet 10 och andra tal – Lektion 4
